UNIVERSITÉ
FRANÇOIS - RABELAIS
CAMPUS BLOIS

HISTOIRE DE L'ARCHITECTURE OCCIDENTALE

Projet Final
Année 2009-2010

Objectif : dans cet exercice, il est demandé de retrouver, soit la localisation de chaque édifice présenté, soit d'estimer sa date de construction, soit les deux. Pour cela, des pictogrammes présentent à chaque fois la question posée.

Localisation : elle est précisée par le pictogramme . Si celui-ci est accompagné d'un point d'interrogation, il vous est demandé de découvrir le lieu où peut être élevé l'édifice étudié. On cherchera à être le plus précis possible. Par exemple, il est bien de découvrir qu'un édifice roman est français. Mais, quand cela est possible, il est encore mieux d'arriver à faire la distinction entre Auvergne et Bourgogne, par exemple.

Datation : elle est précisée par le pictogramme . Si celui-ci est accompagné d'un point d'interrogation, il vous est demandé de déterminer la date probable d'édification de l'édifice. Là encore, on cherchera à être le plus précis possible : après avoir déterminé le style de l'édifice (grec, romain, paléochrétien, carolingien, roman, gothique, renaissance…) on cherchera à déterminer la période au sein de ce style (par exemple : grec archaïque) et le siècle associé, voire, quand certaines détails le permettent, situer une date encore plus précise.

A chaque fois, ces réponses seront justifiées.

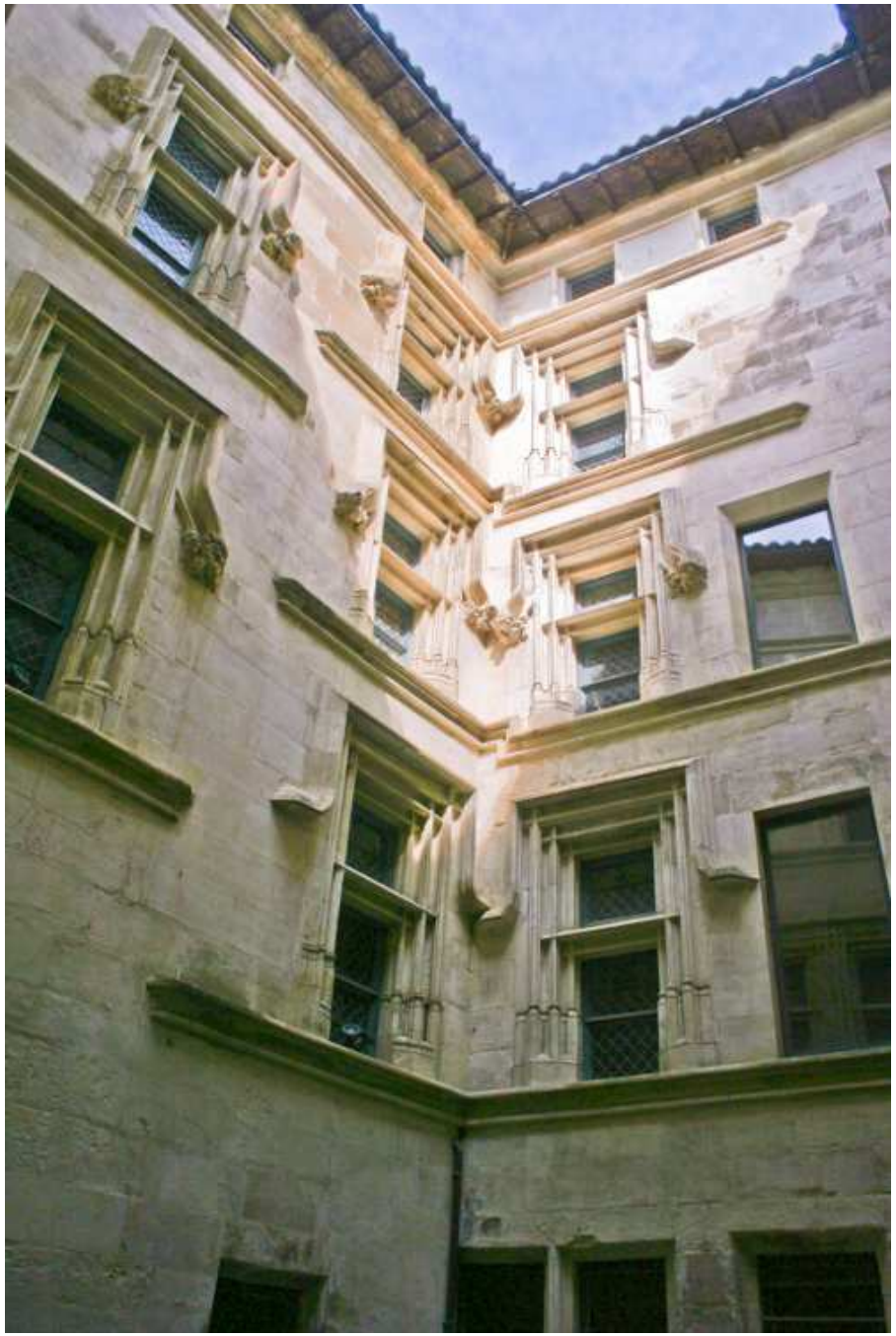

= France = ? *EDIFICE 0*

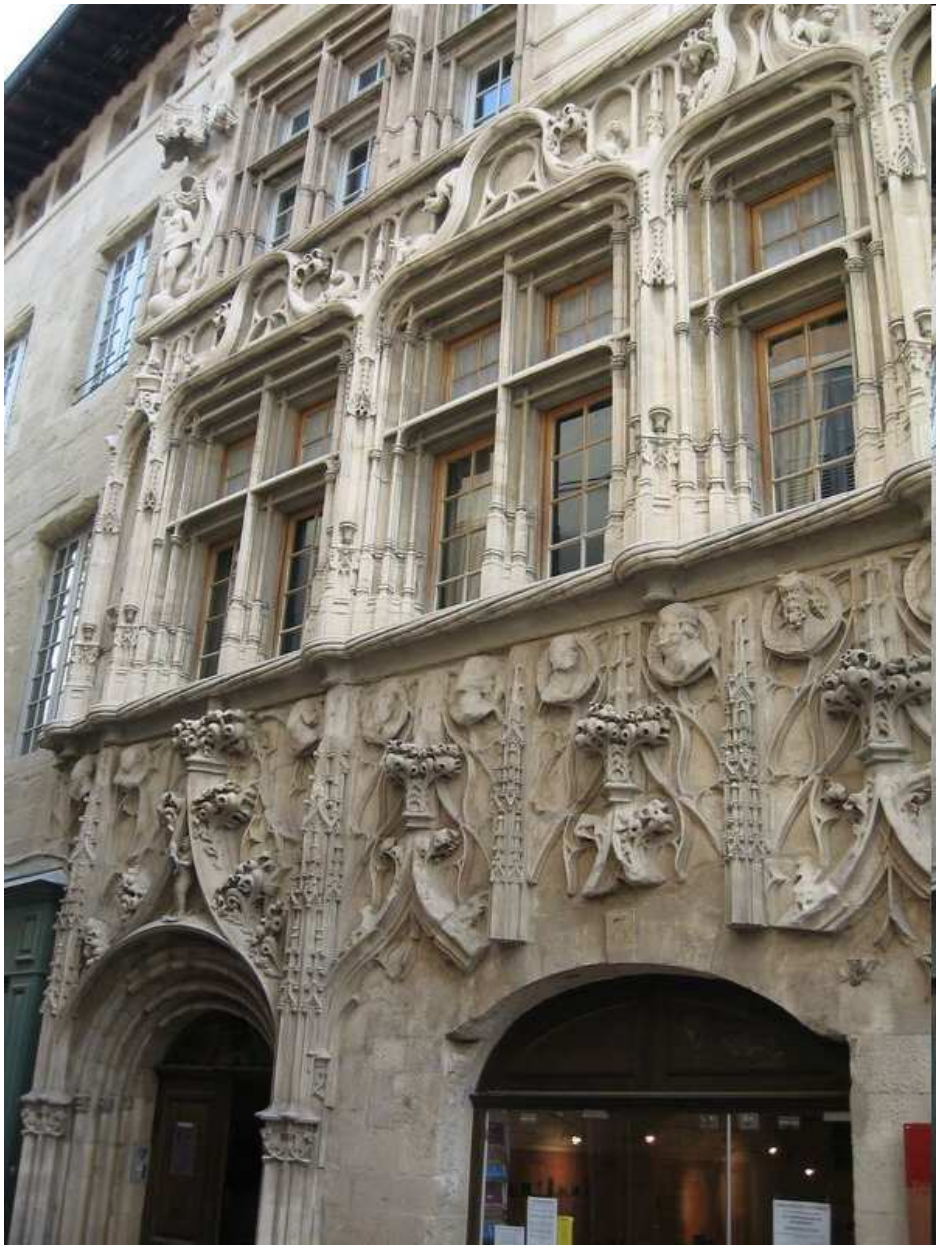

EDIFICE 1

= France = ?

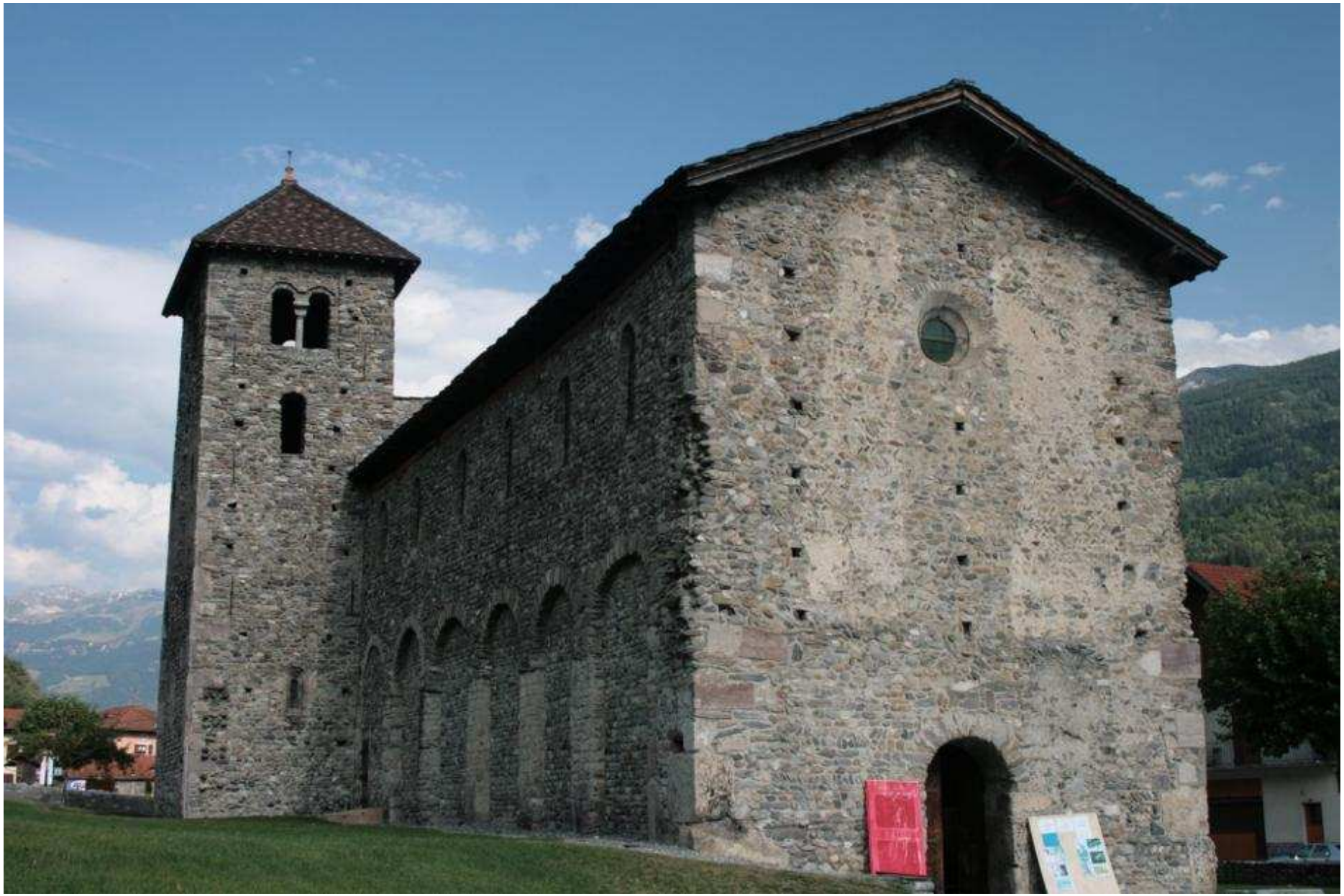

EDIFICE 1

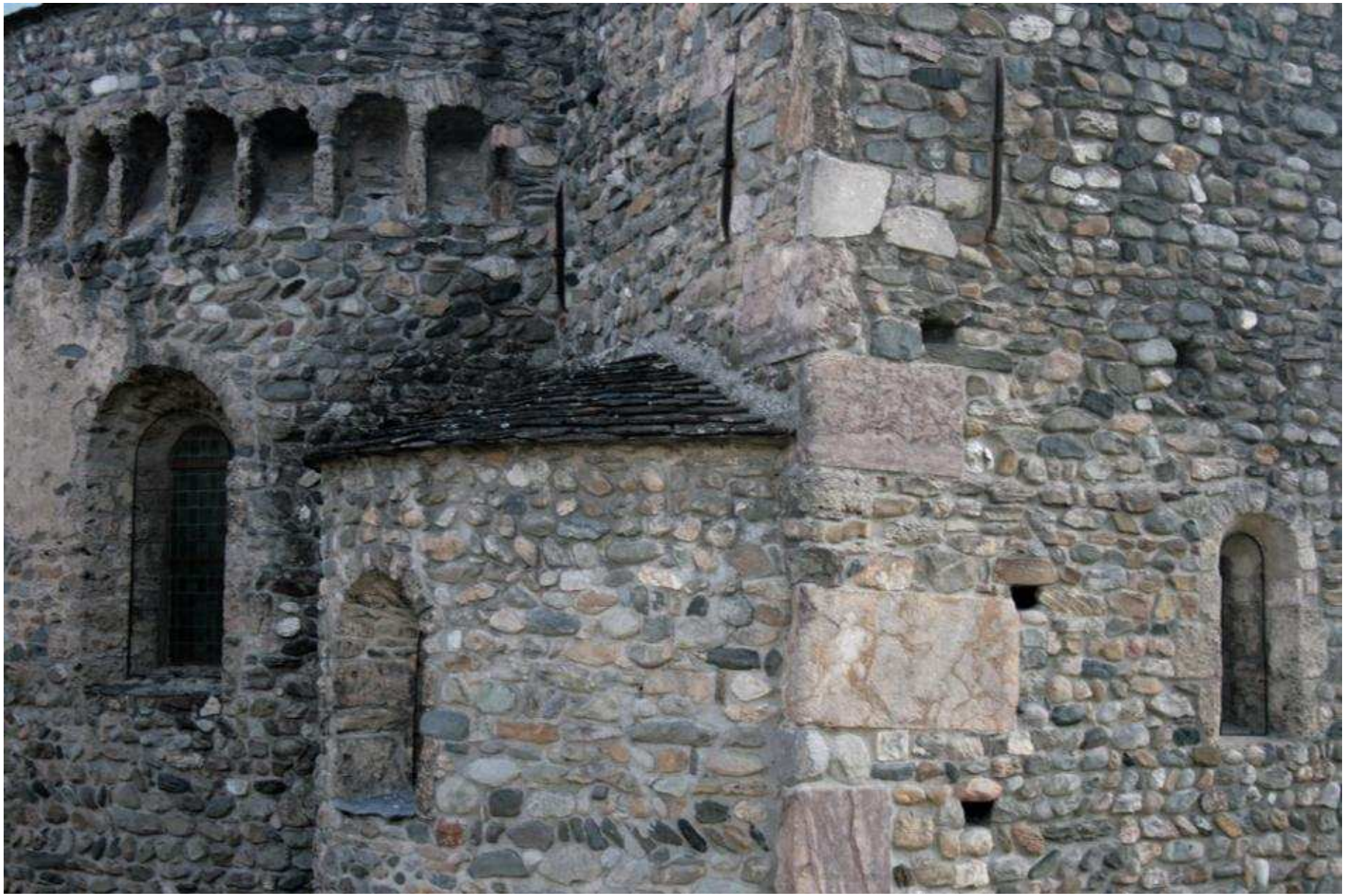

EDIFICE 1

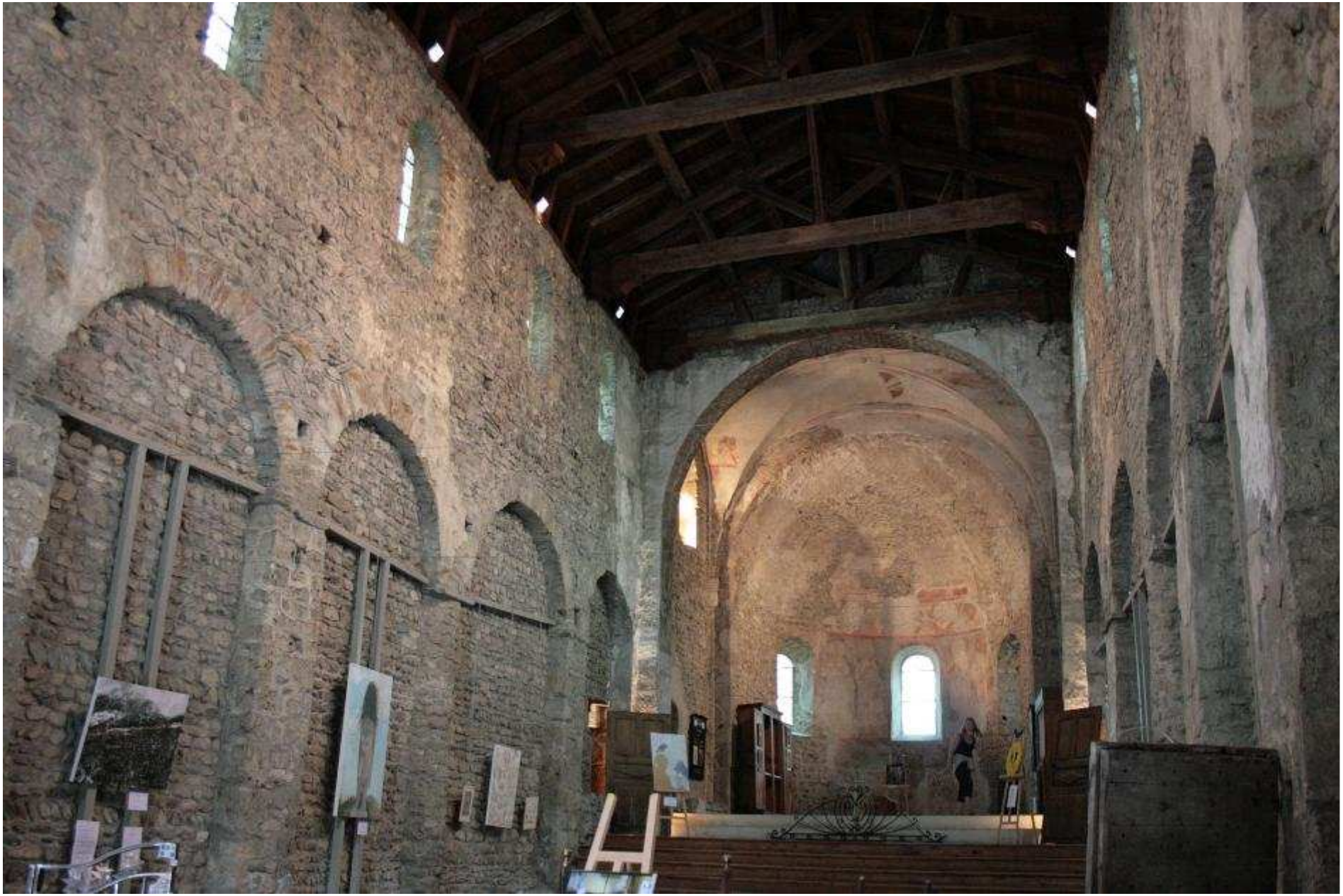

EDIFICE 1

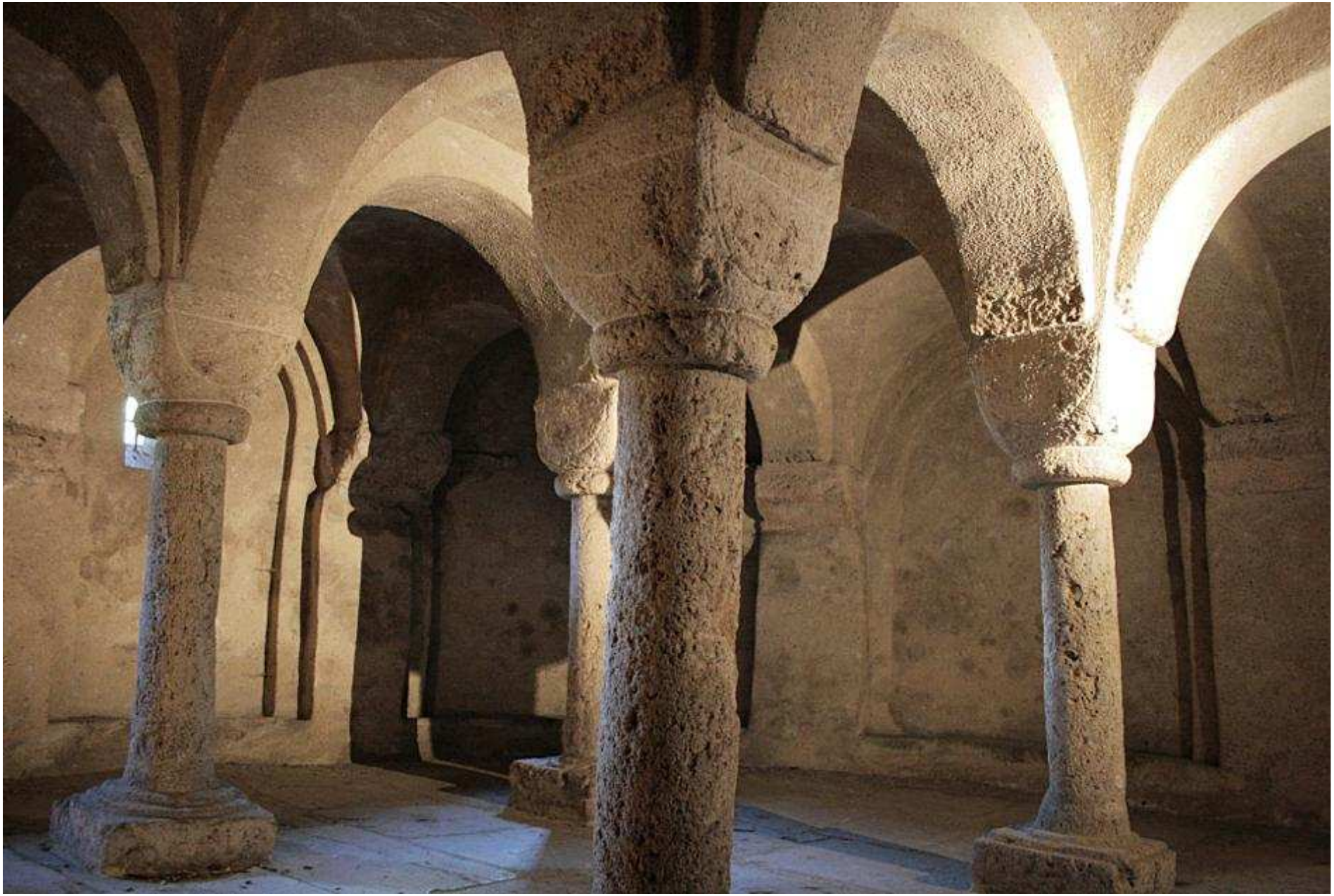

EDIFICE 2

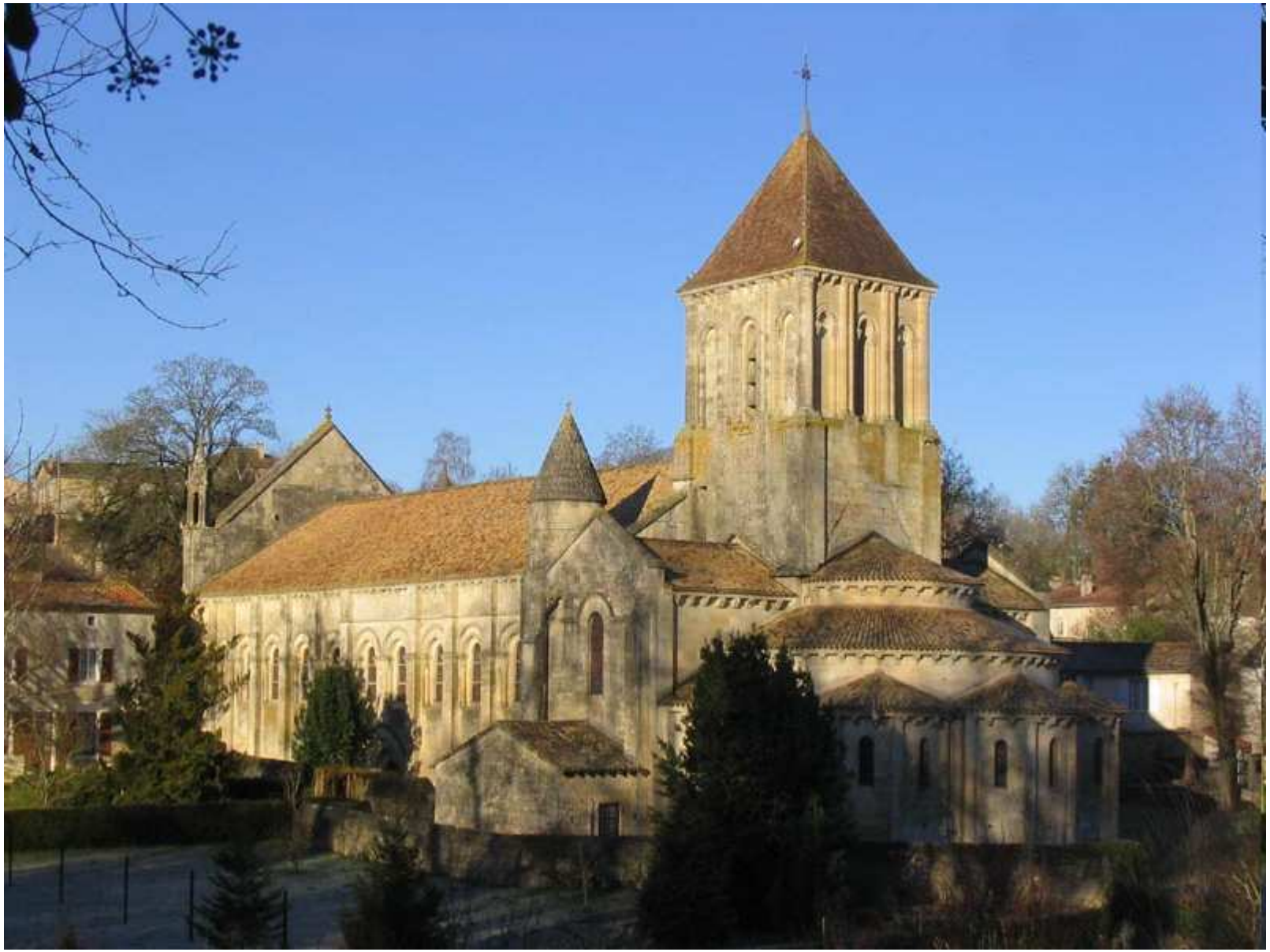

= ?

= ?

EDIFICE 2

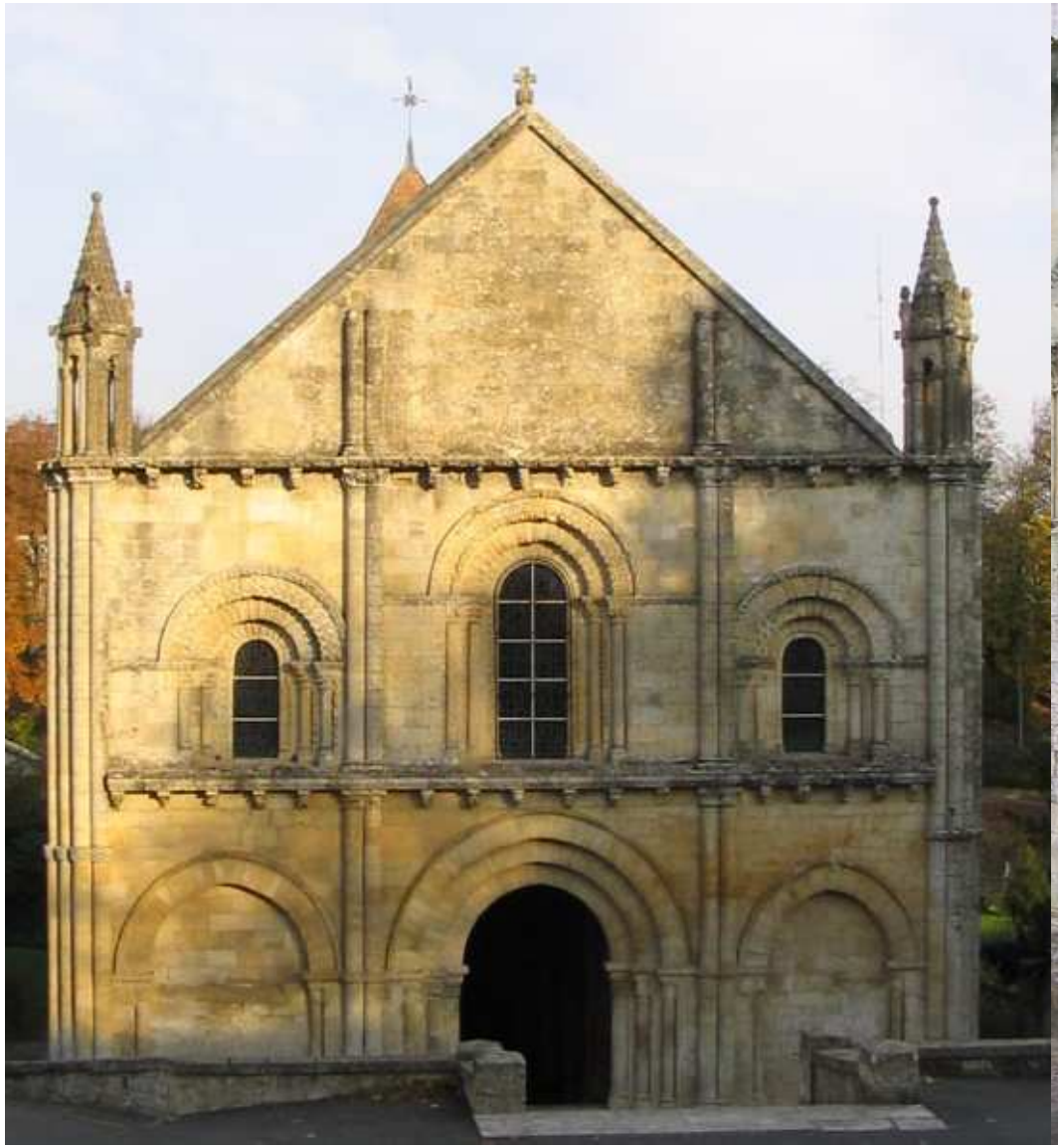

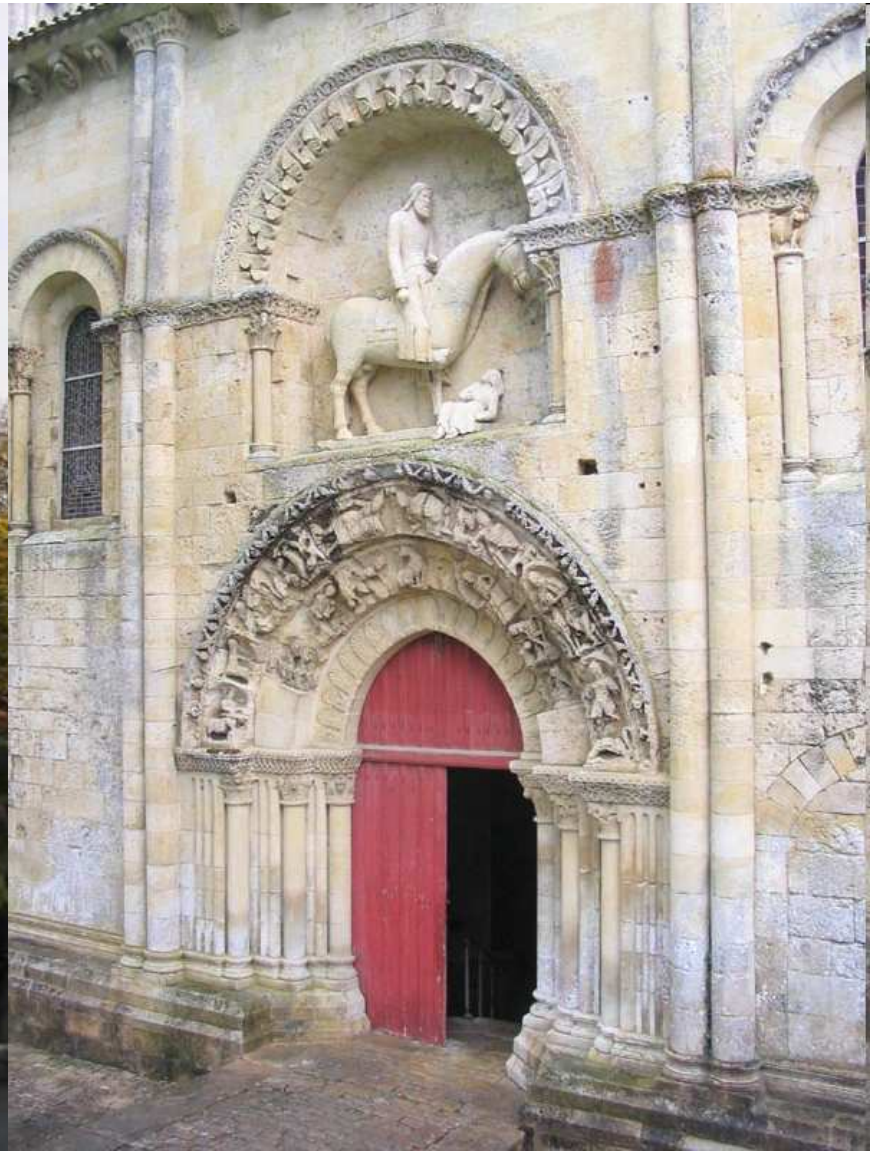

EDIFICE 3

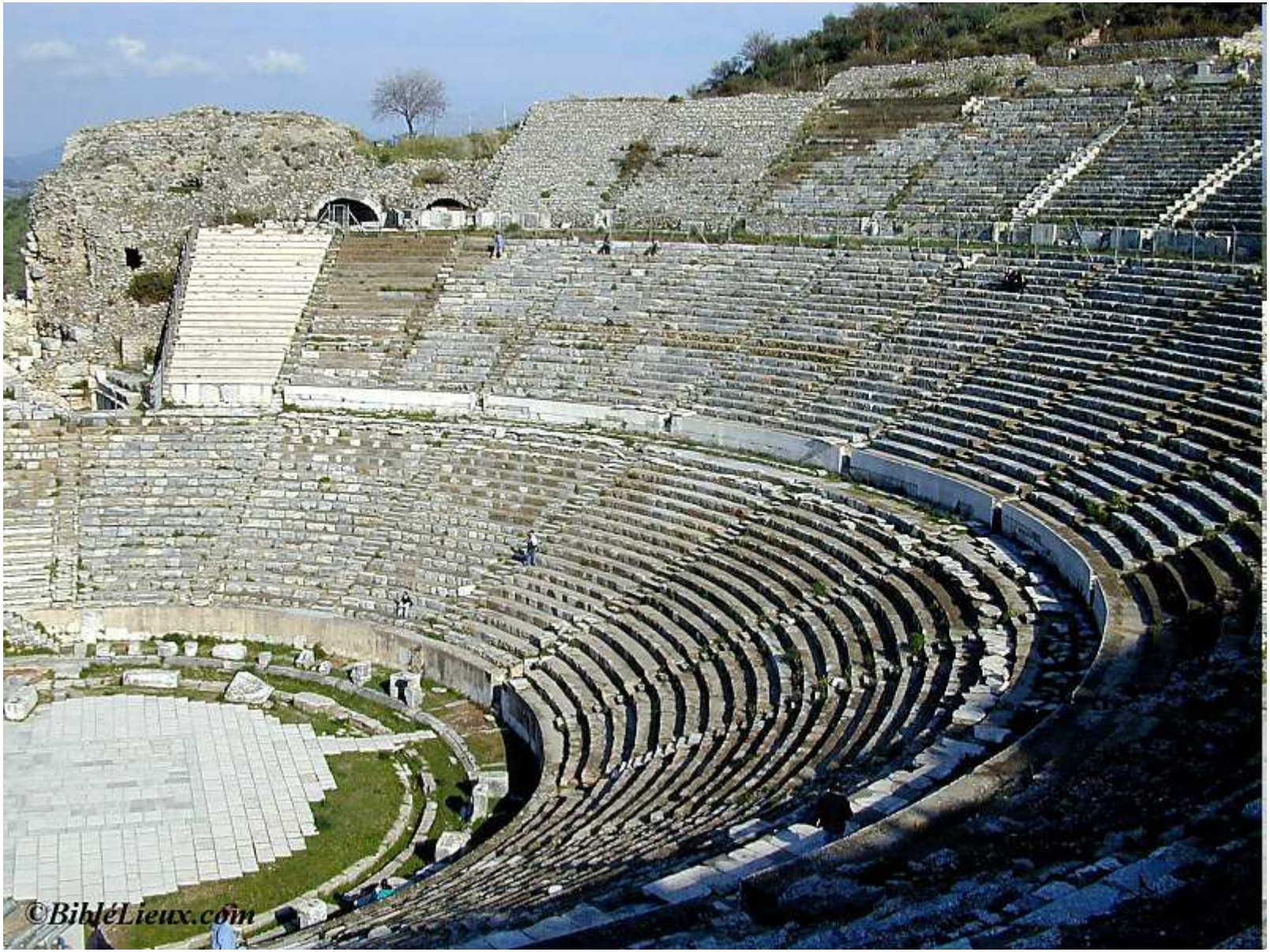

= Antiquité = ?

EDIFICE 3

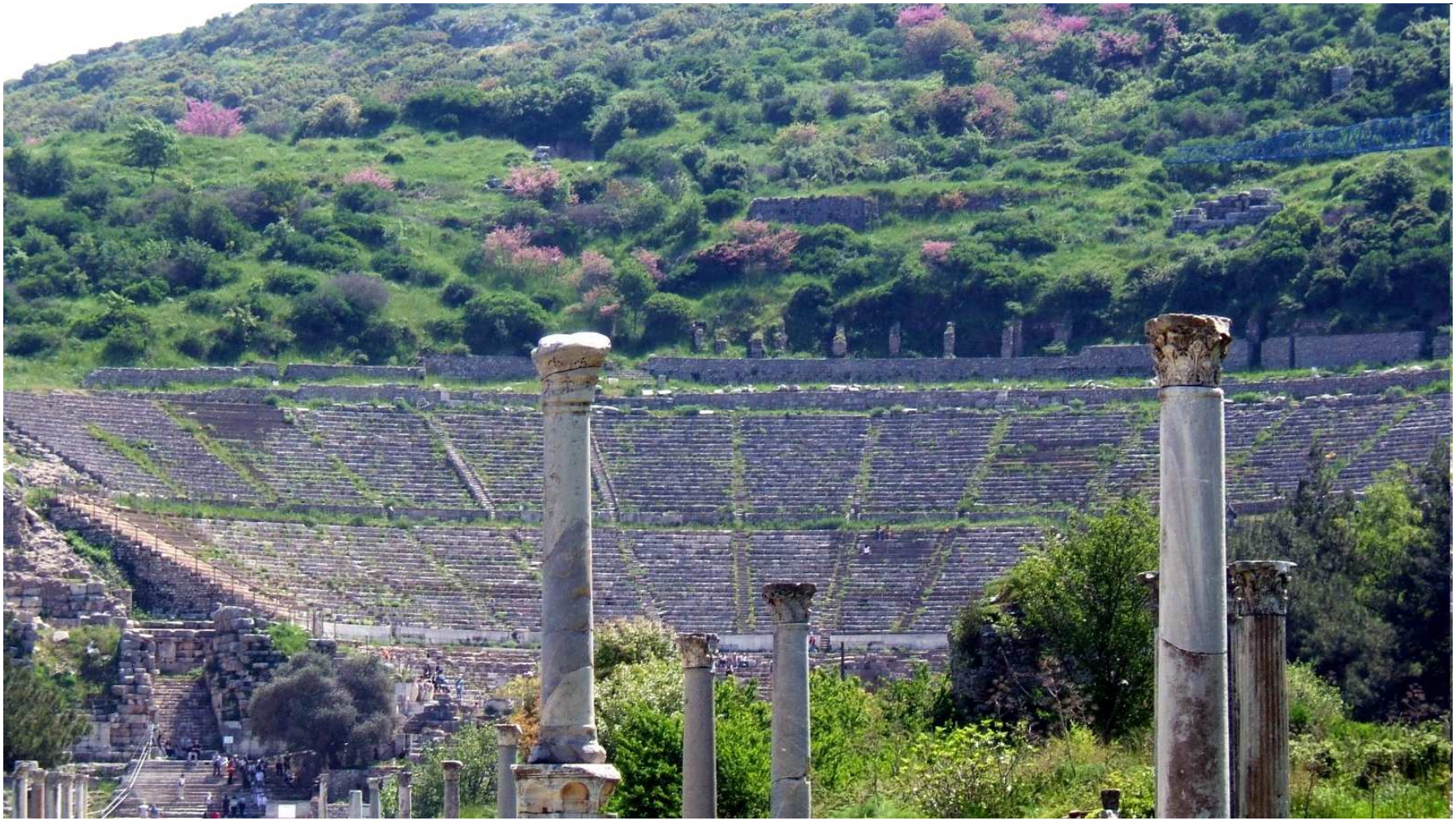

EDIFICE 4

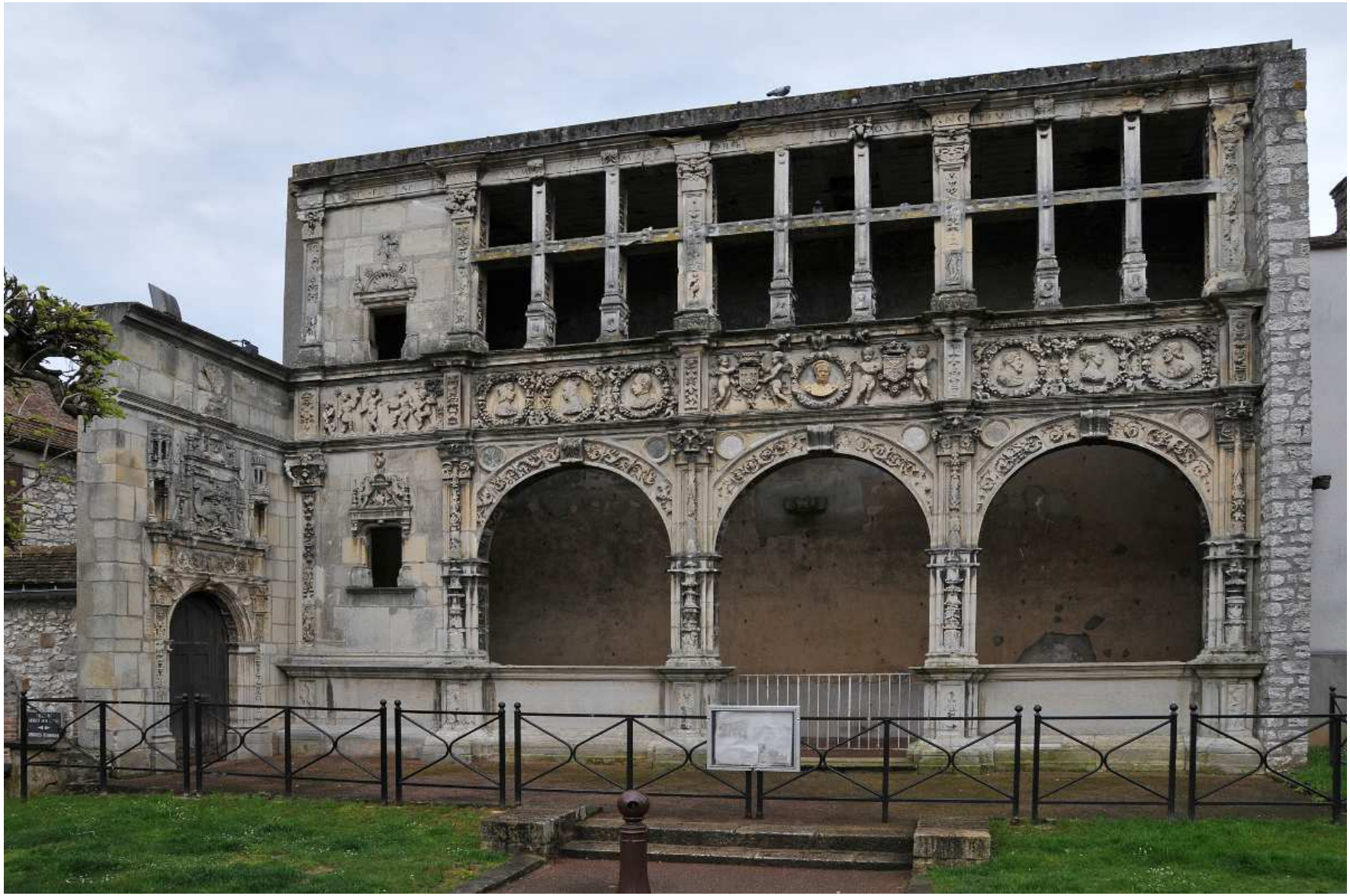

= France = ?

EDIFICE 5

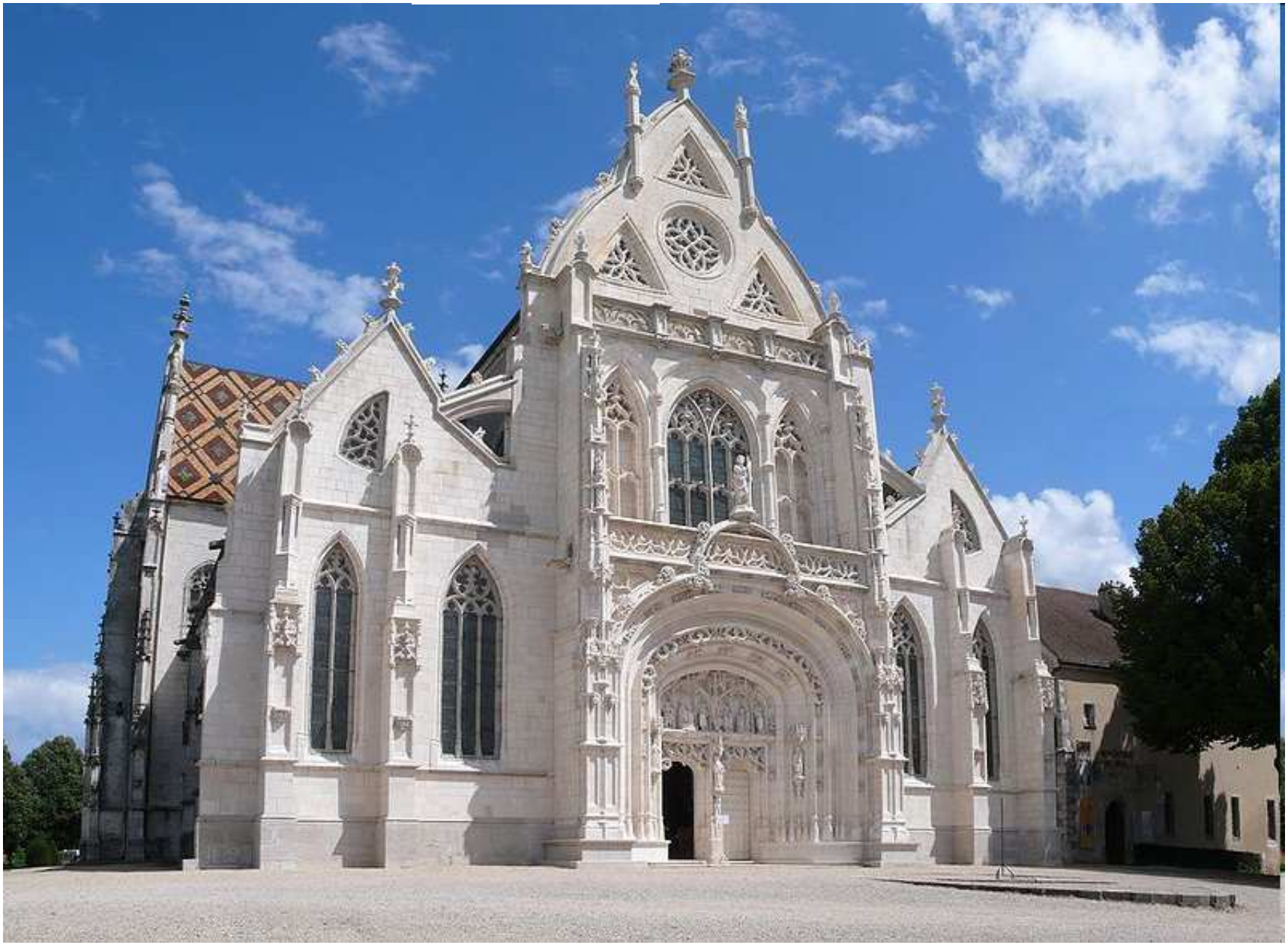

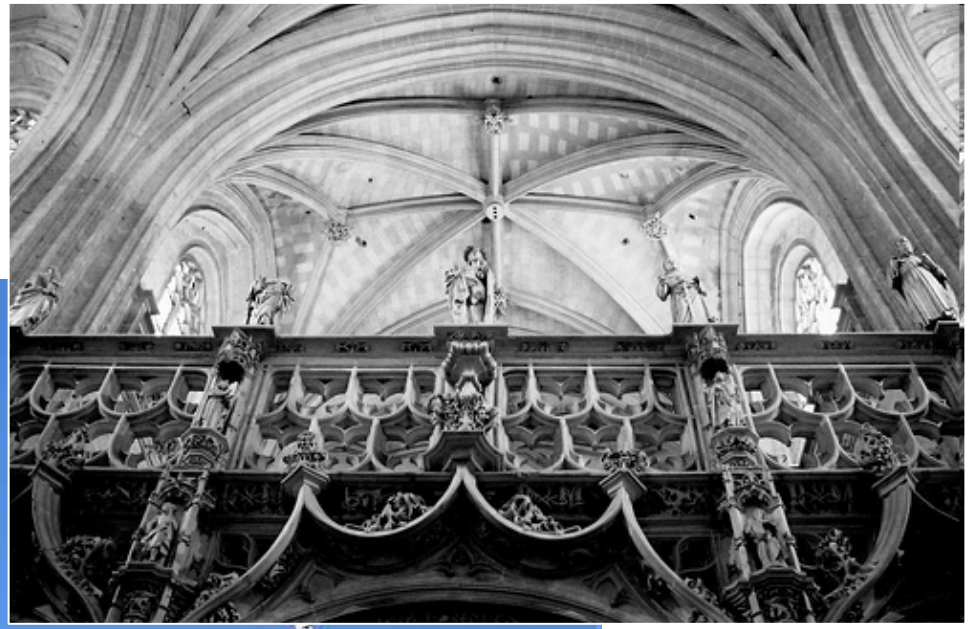

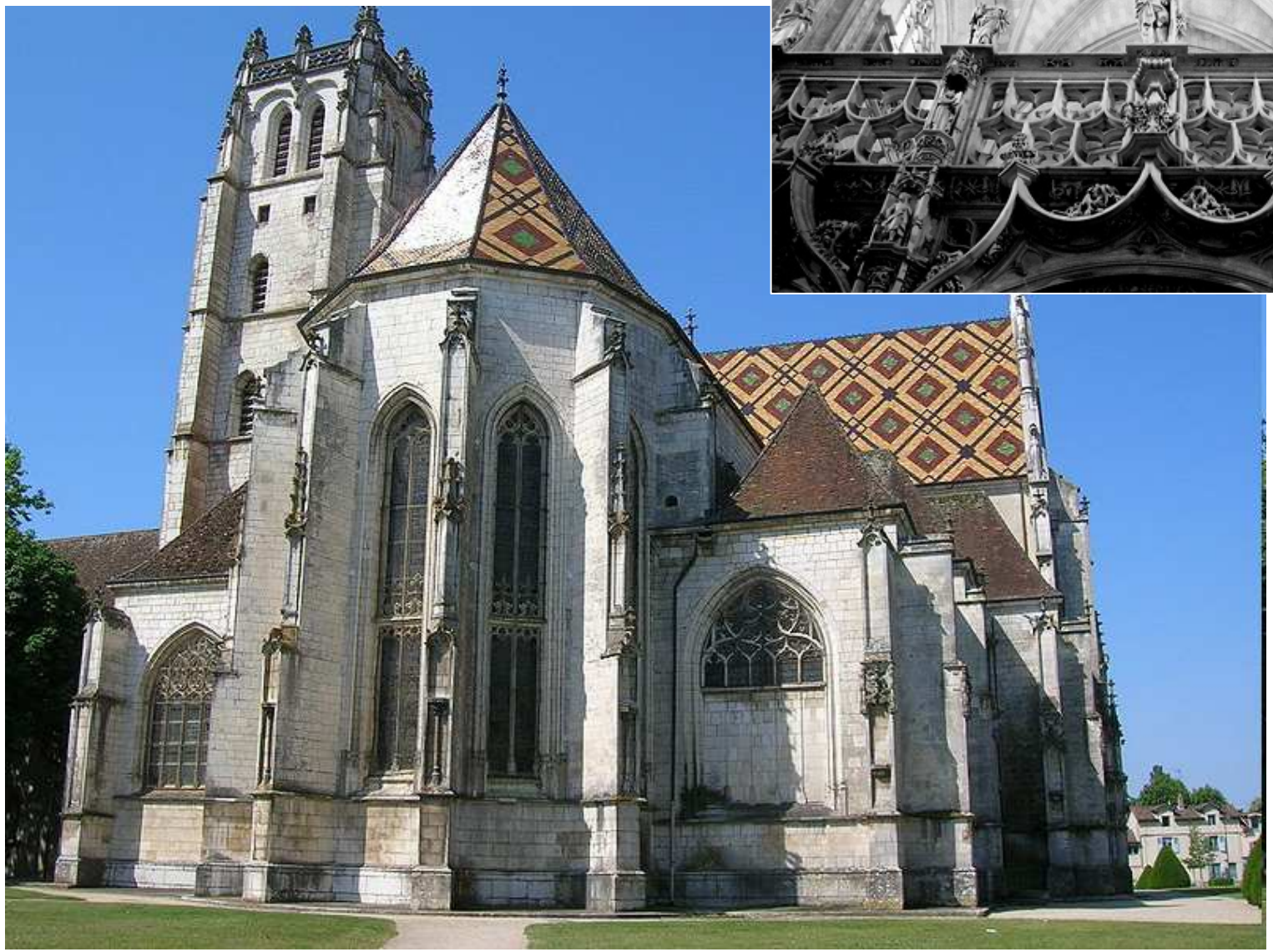

= France = ?

EDIFICE 5

EDIFICE 5

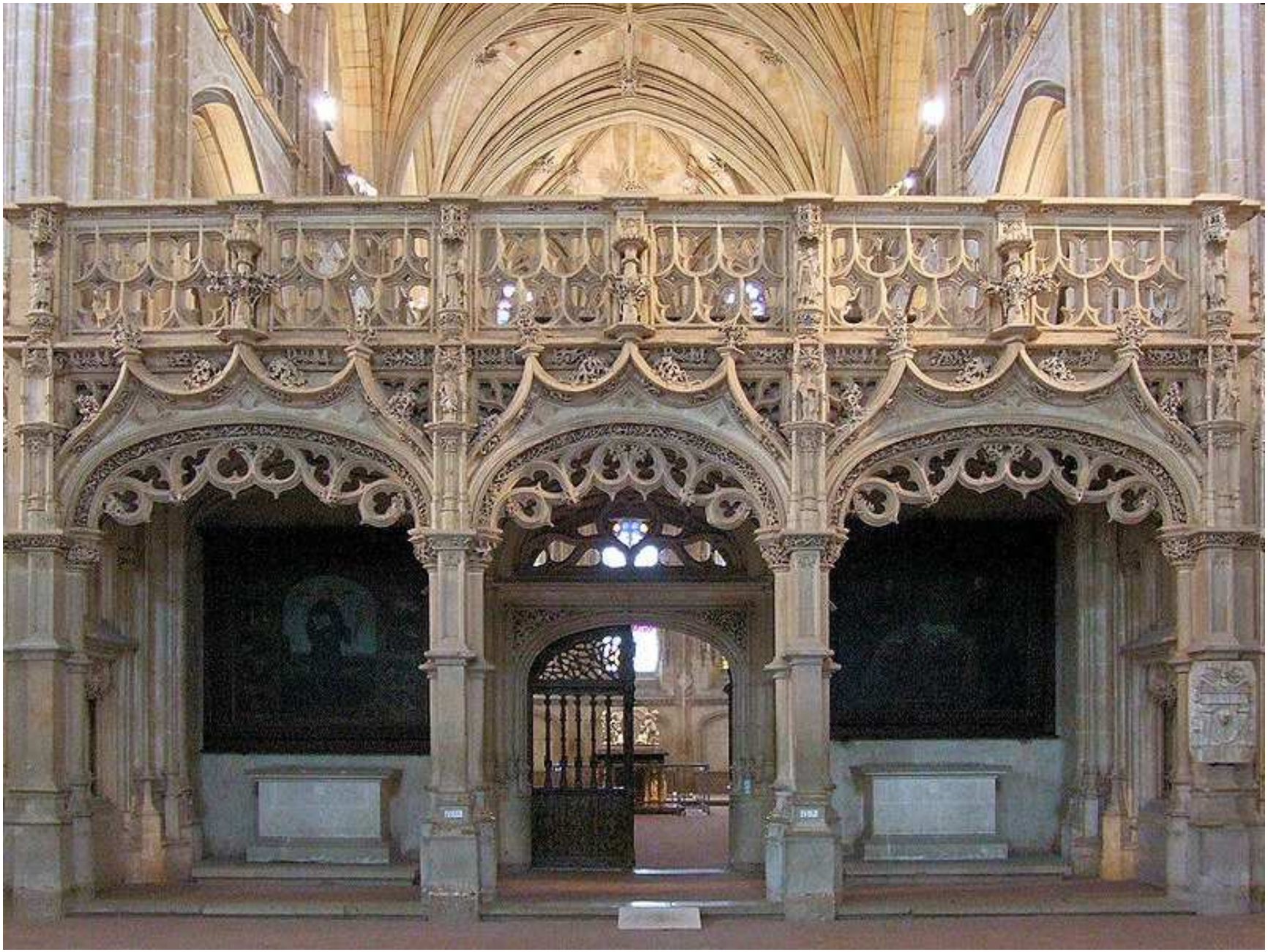

EDIFICE 6

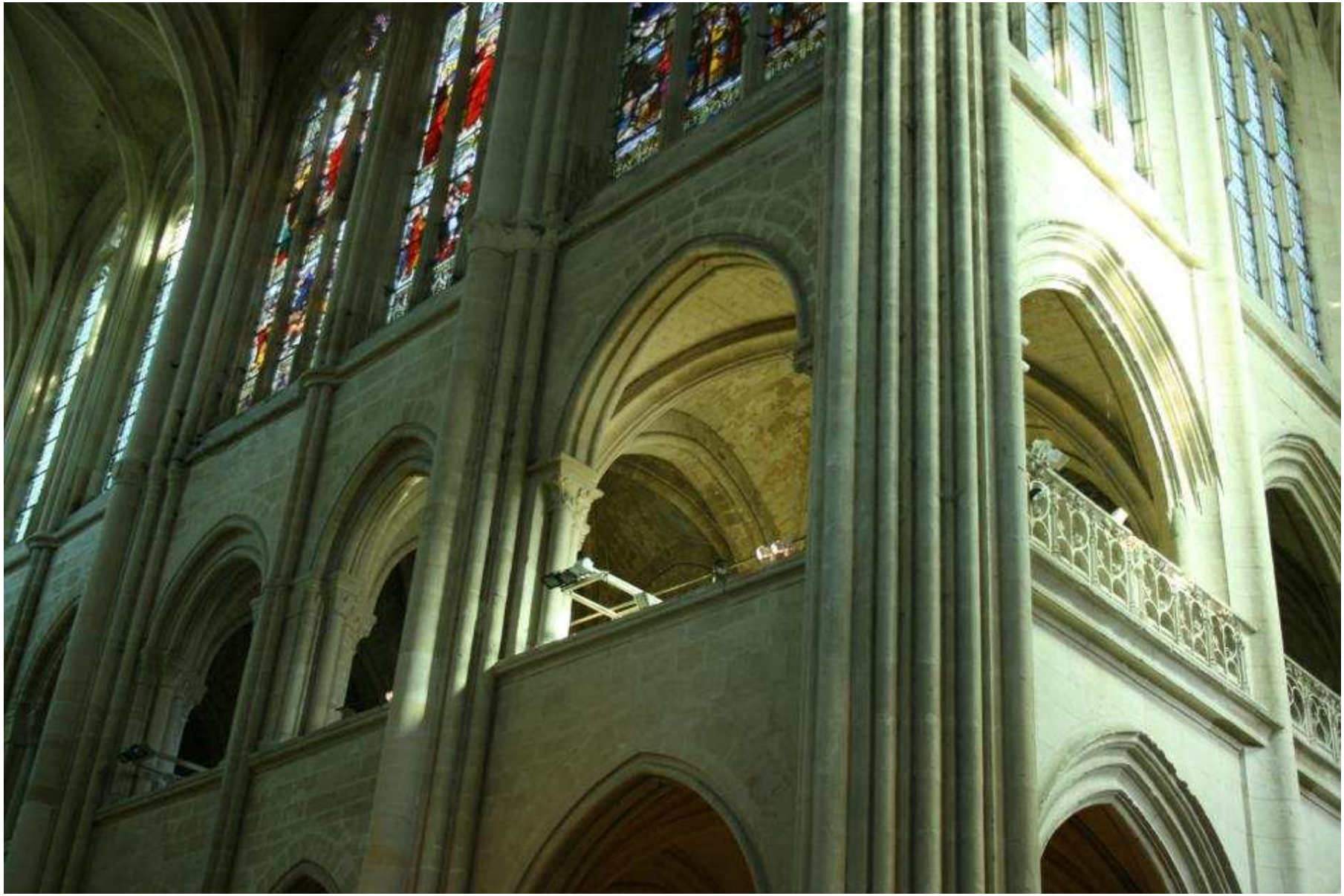

= ? = France

EDIFICE 6

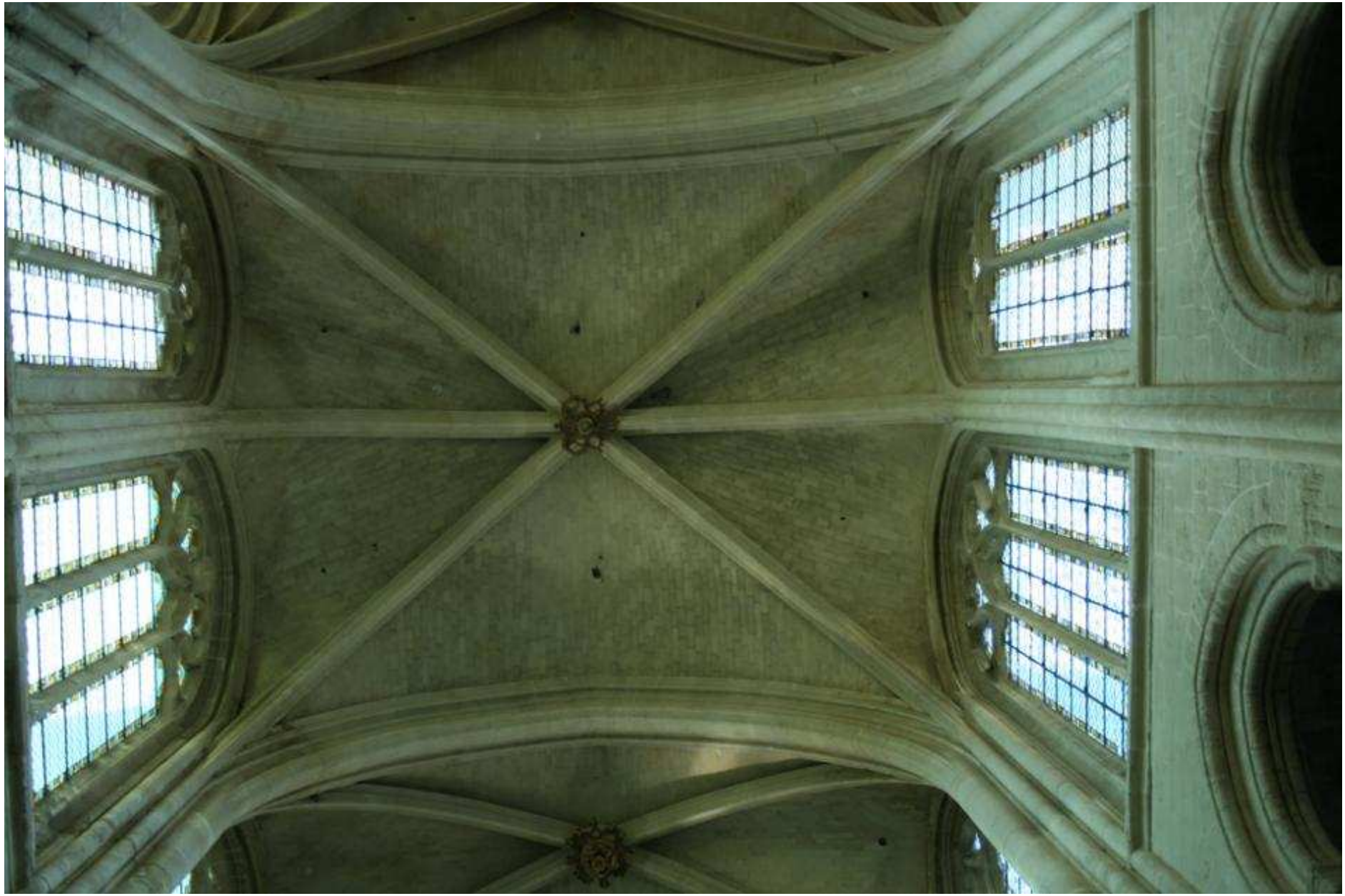

EDIFICE 6

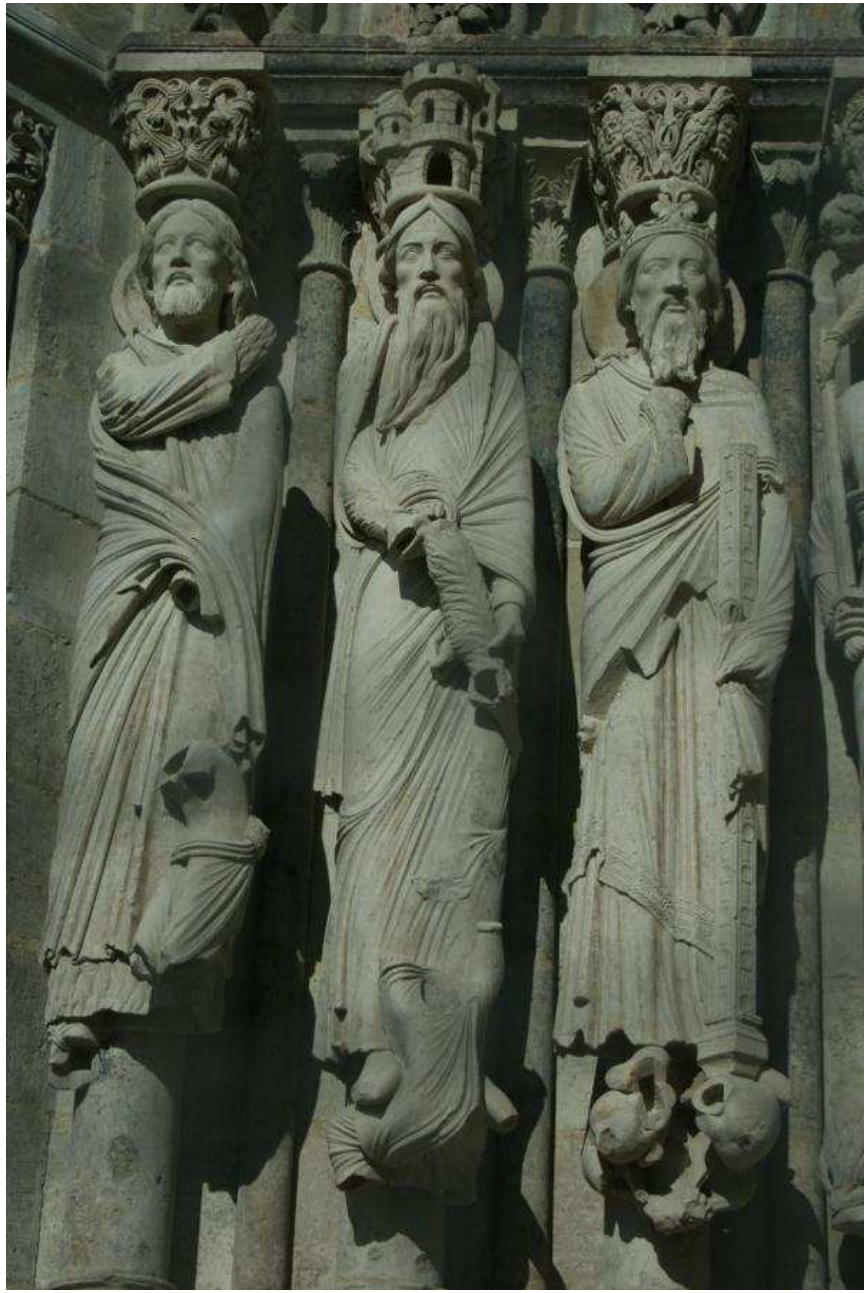

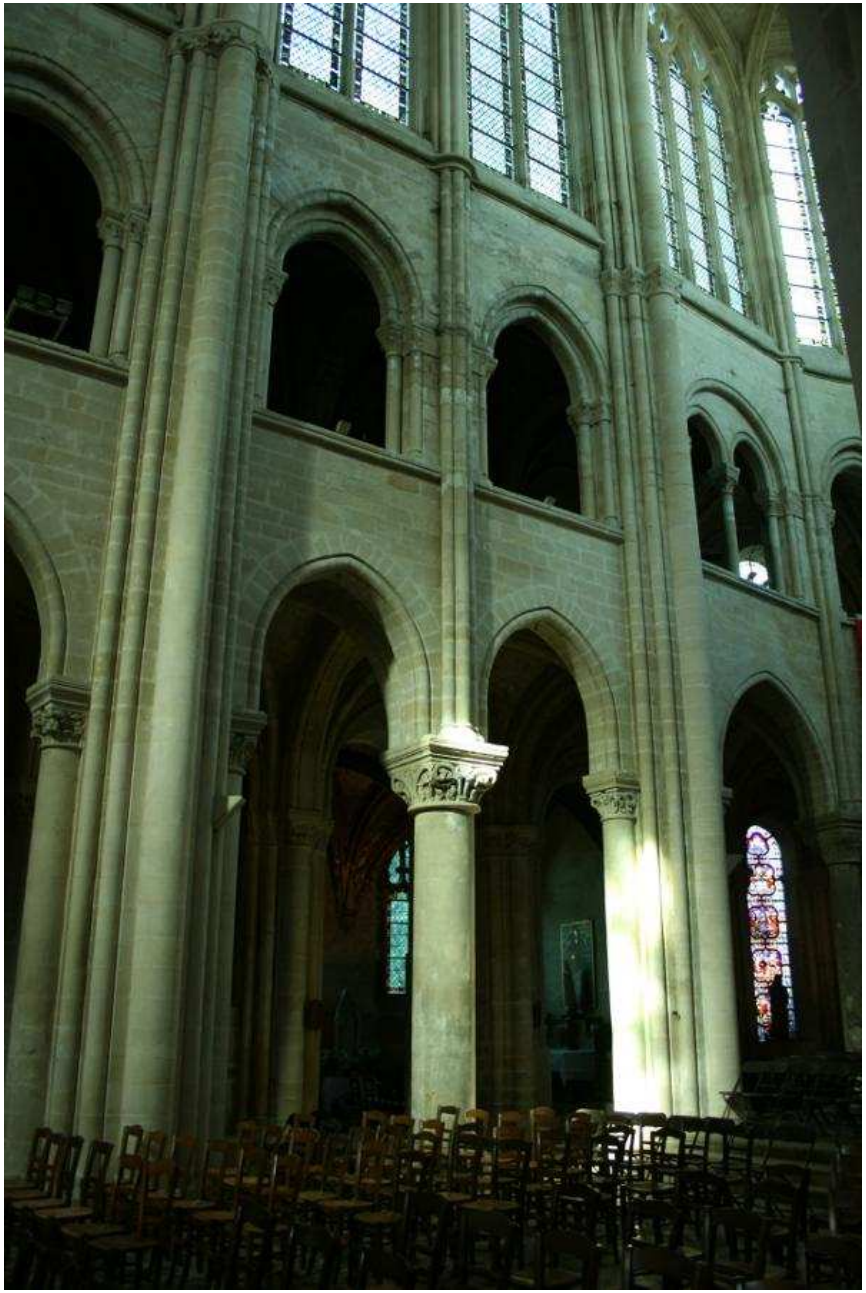

EDIFICE 7

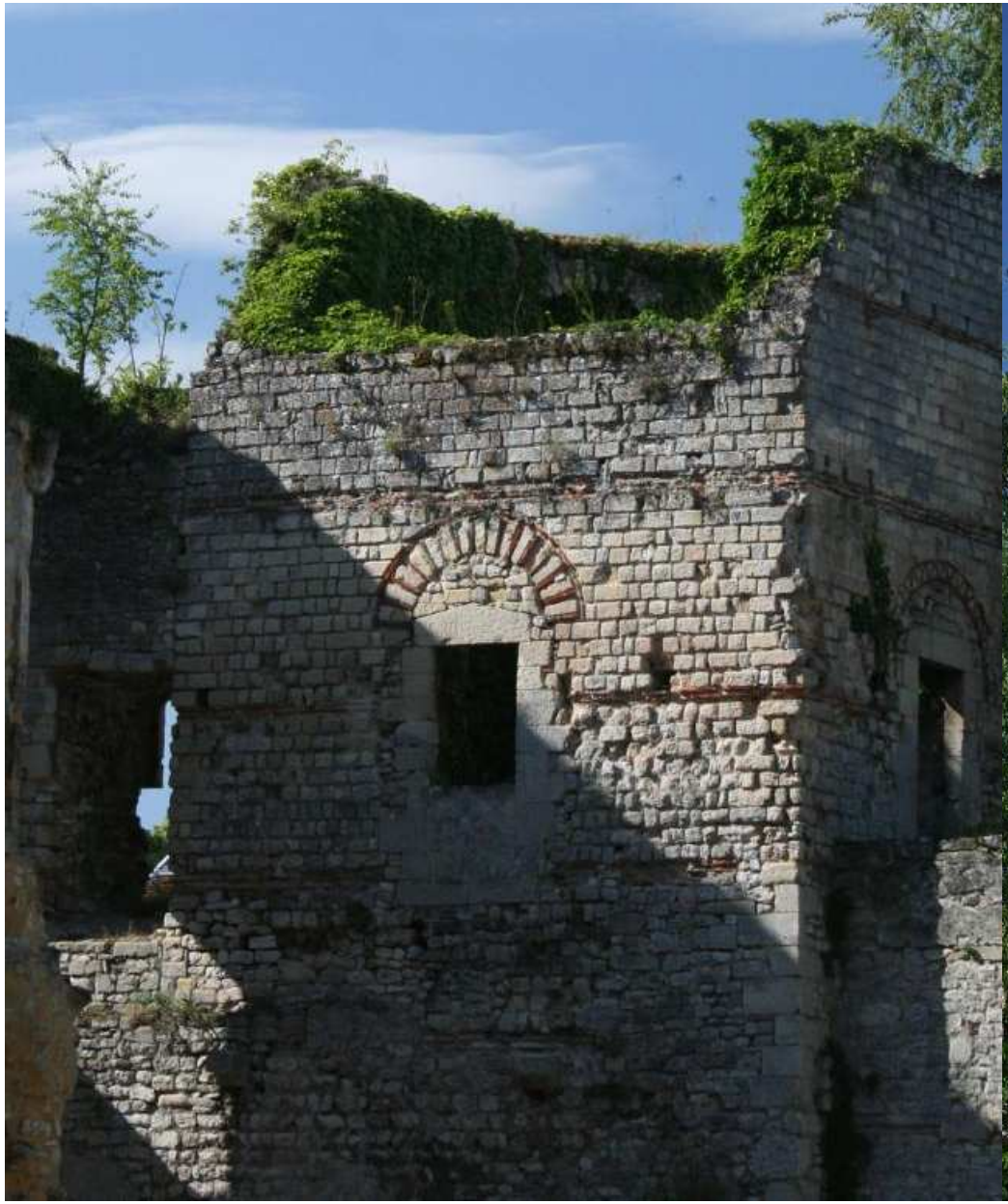

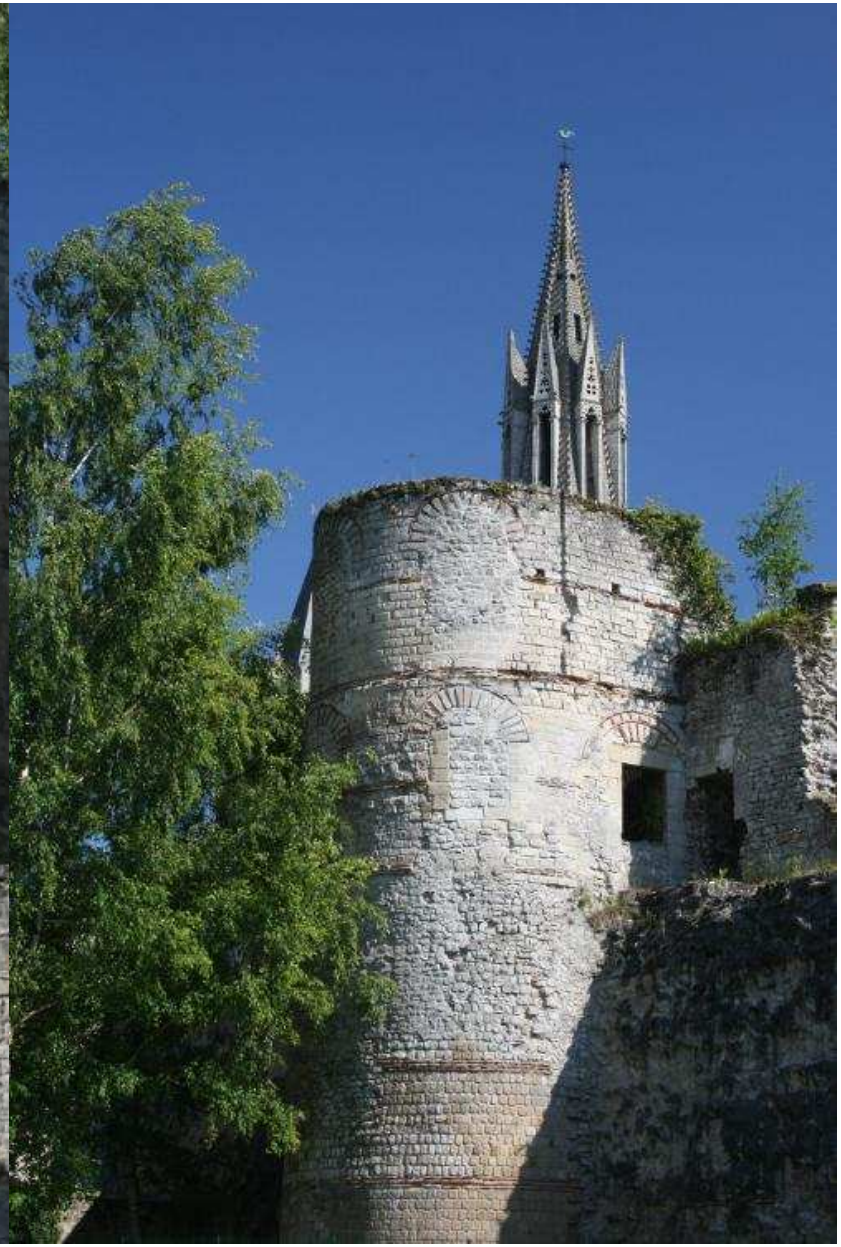

= Europe

= ?

EDIFICE 7

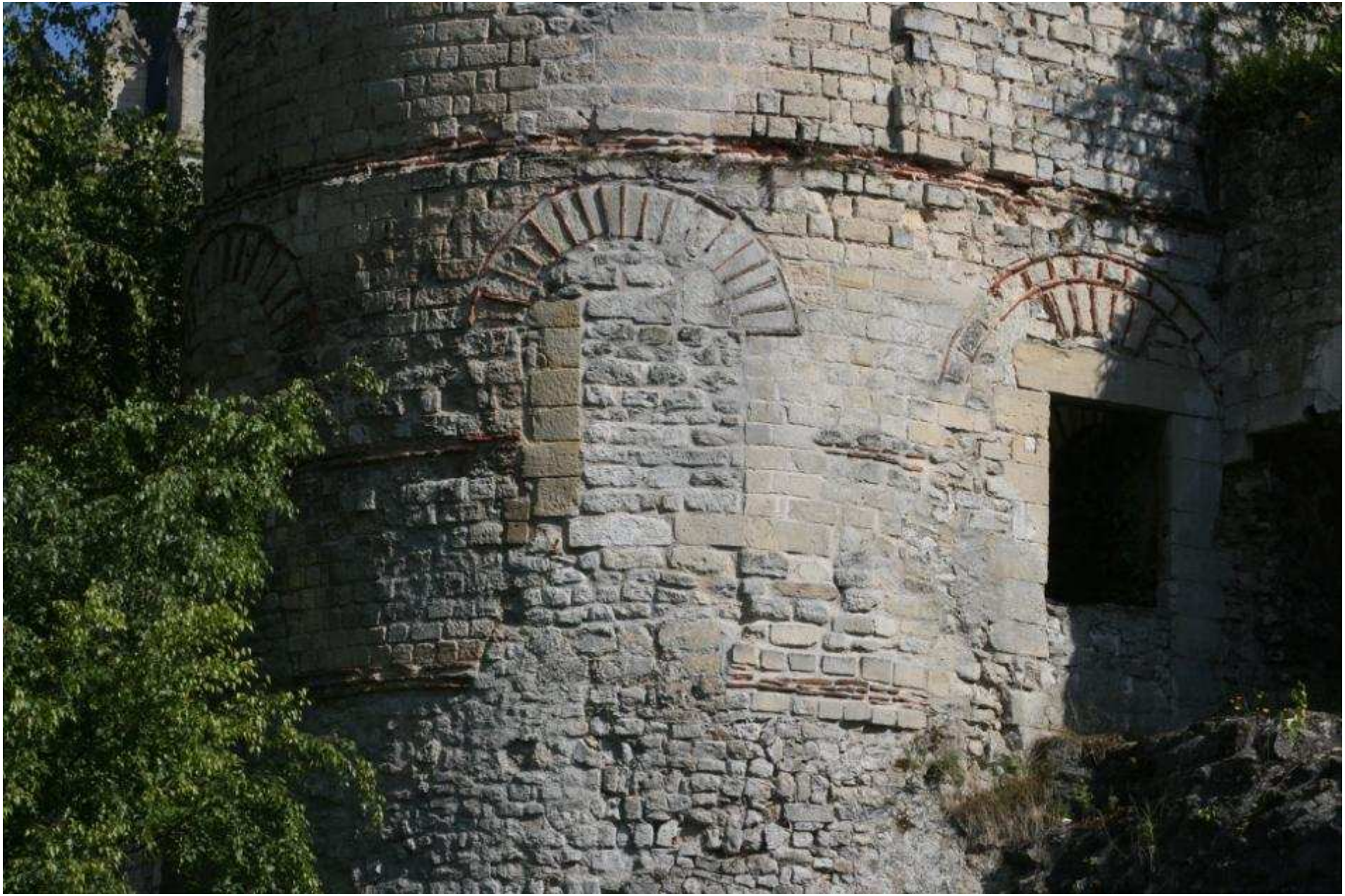

EDIFICE 8 = ? = ?

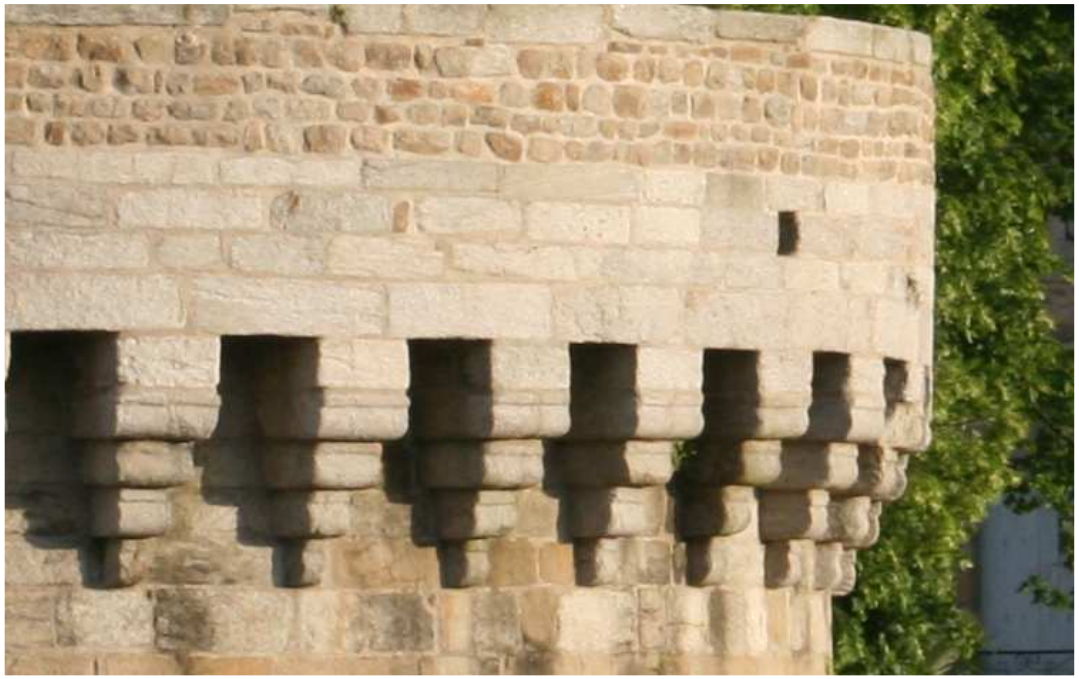

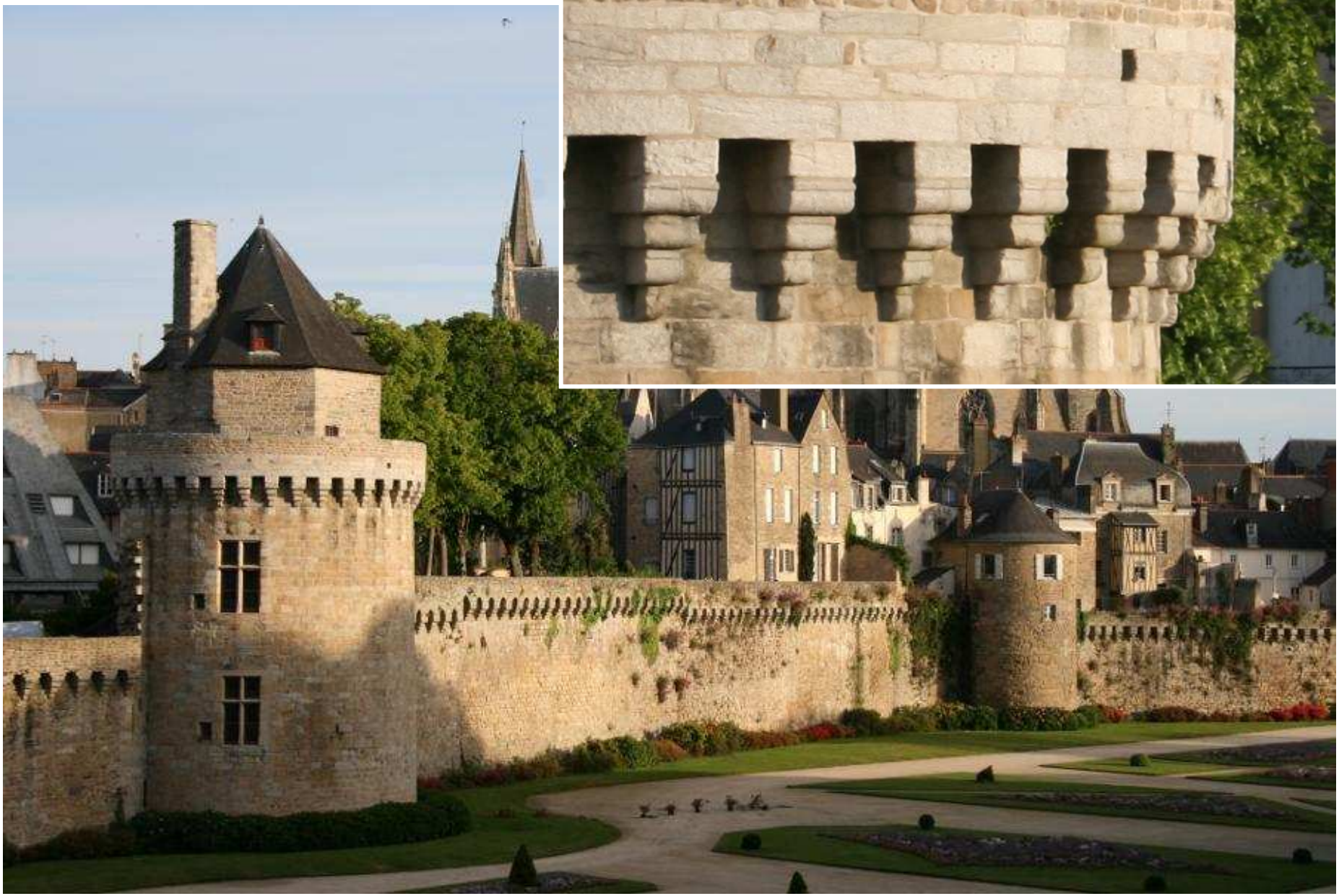

EDIFICE 9

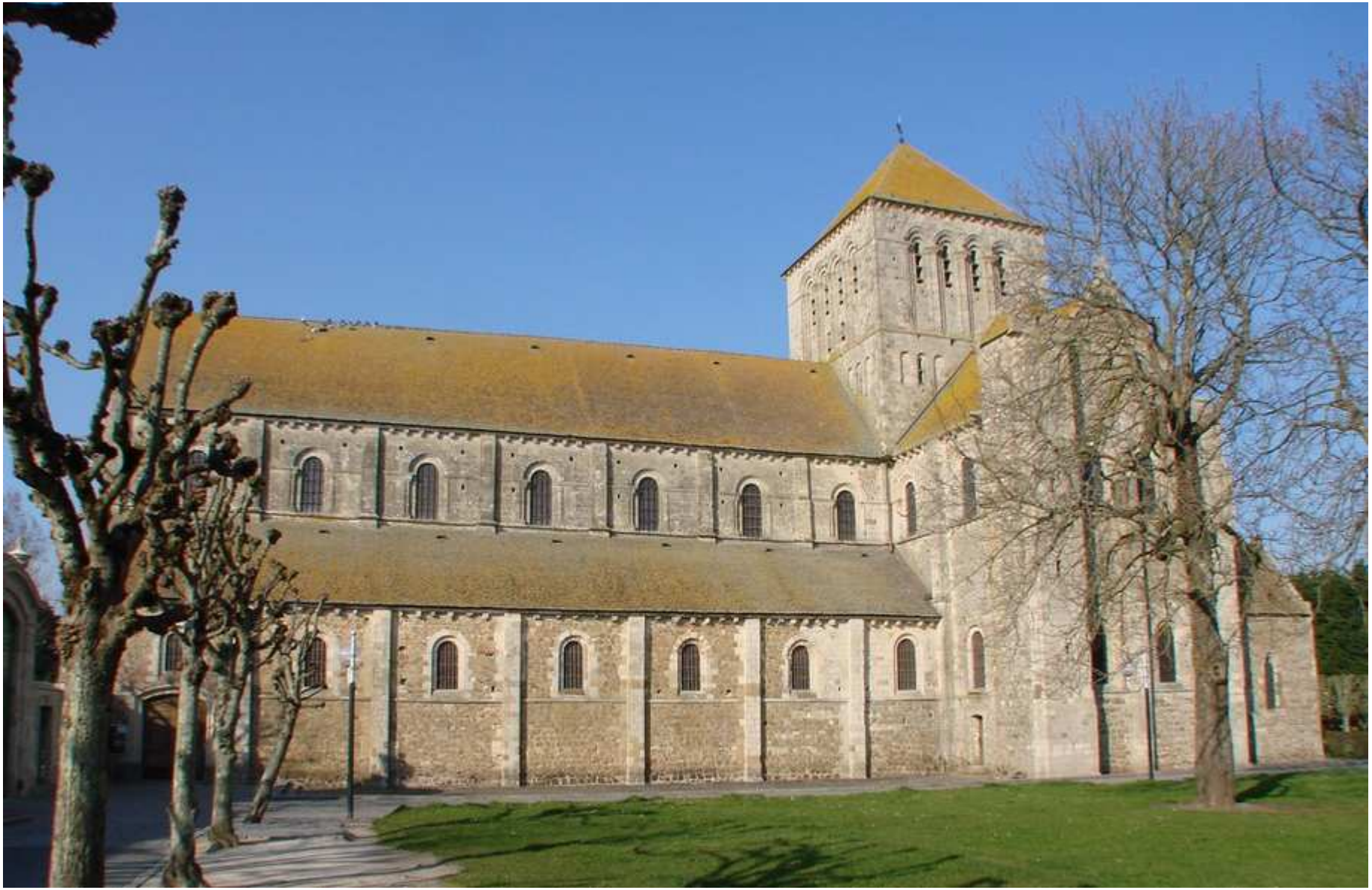

= ? = ?

EDIFICE 9

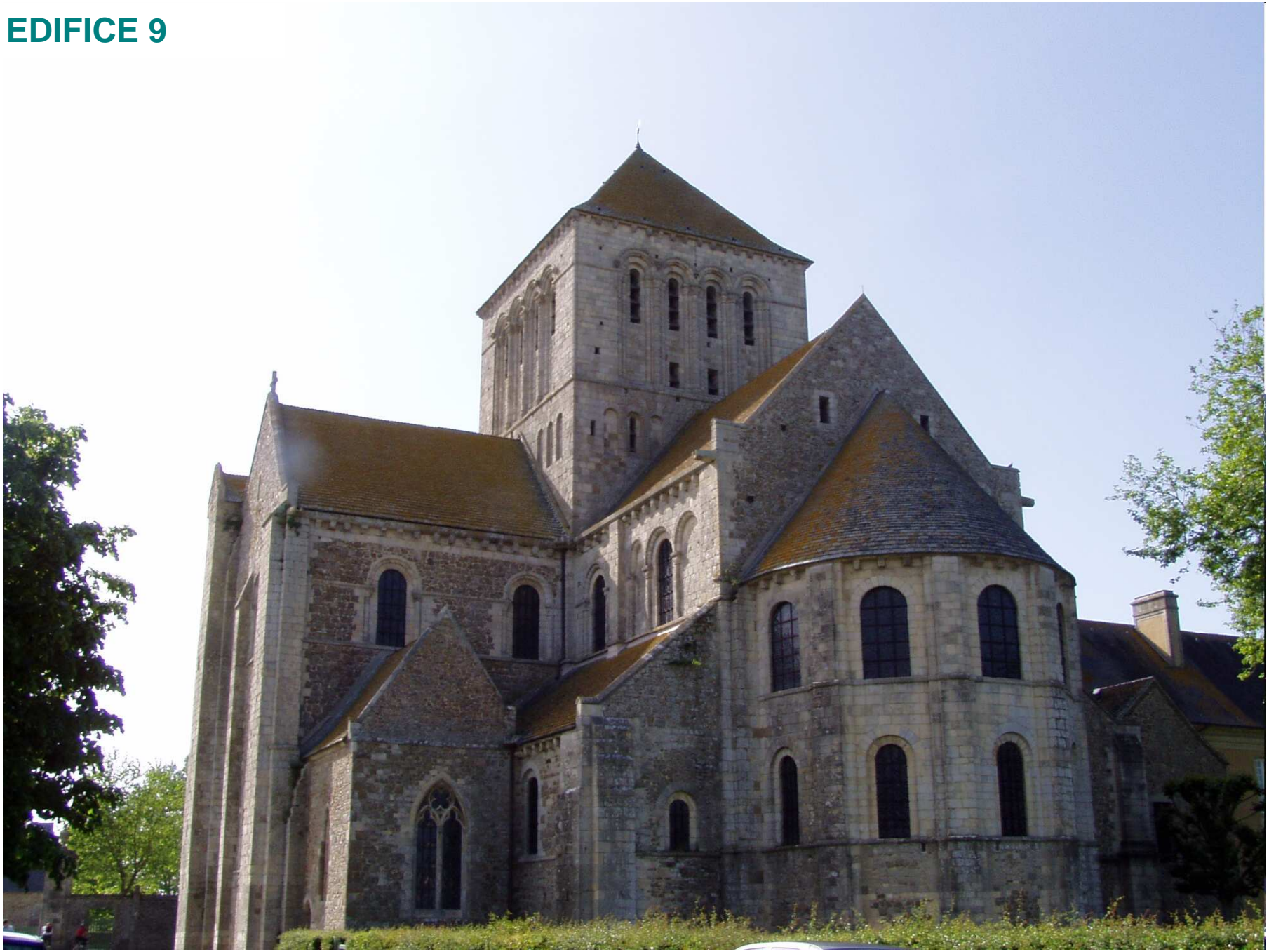

EDIFICE 9

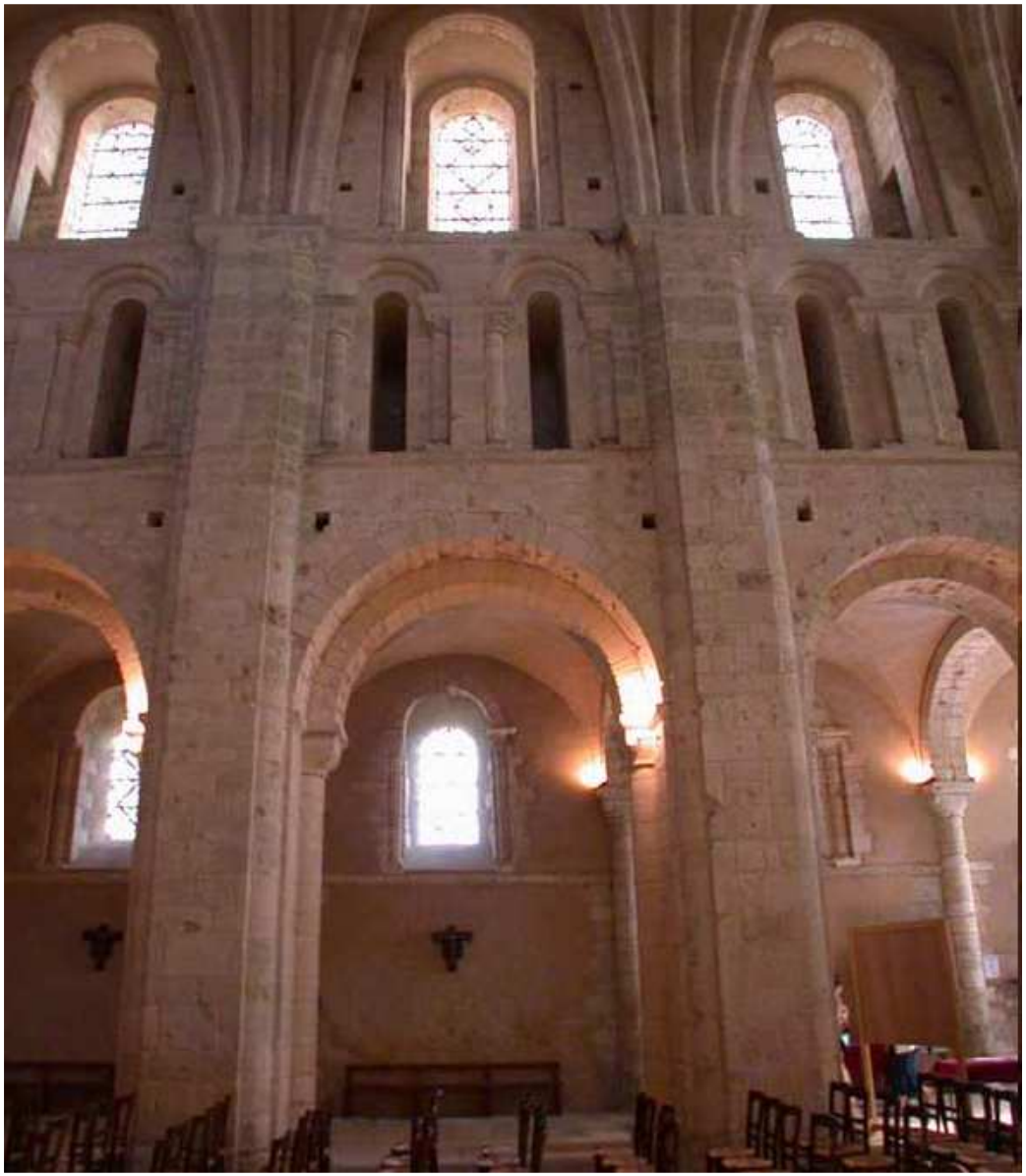

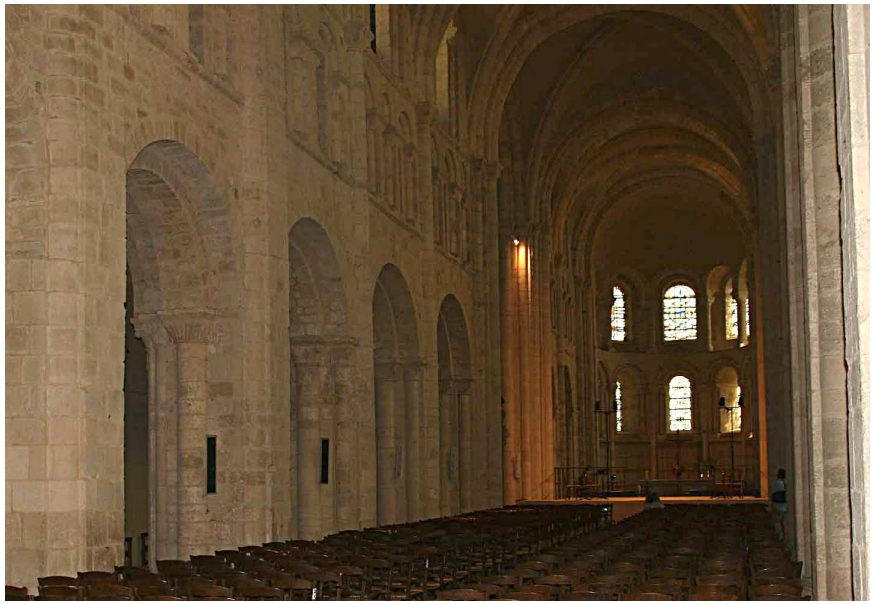

EDIFICE 10

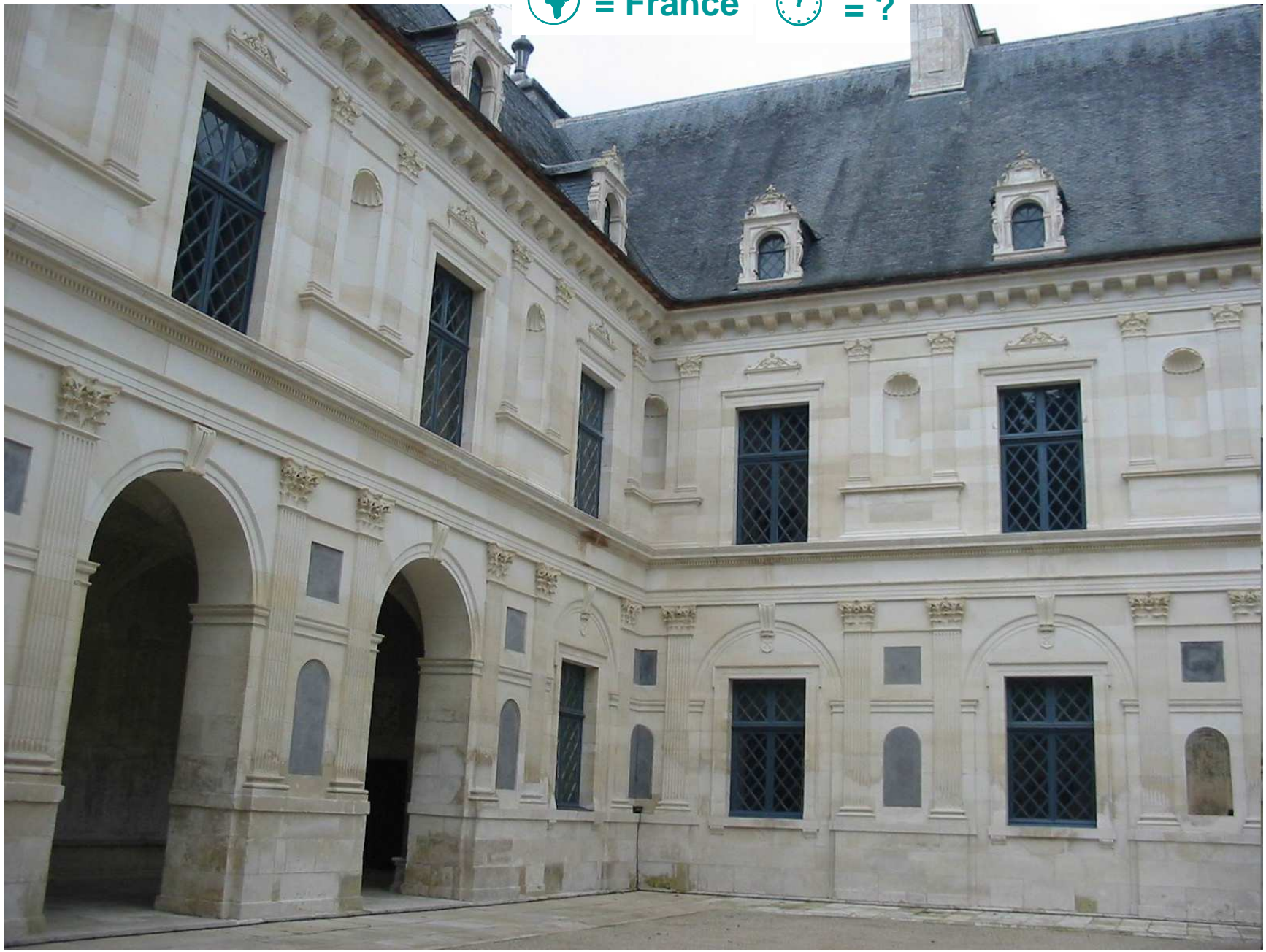

= France = ?

EDIFICE 10

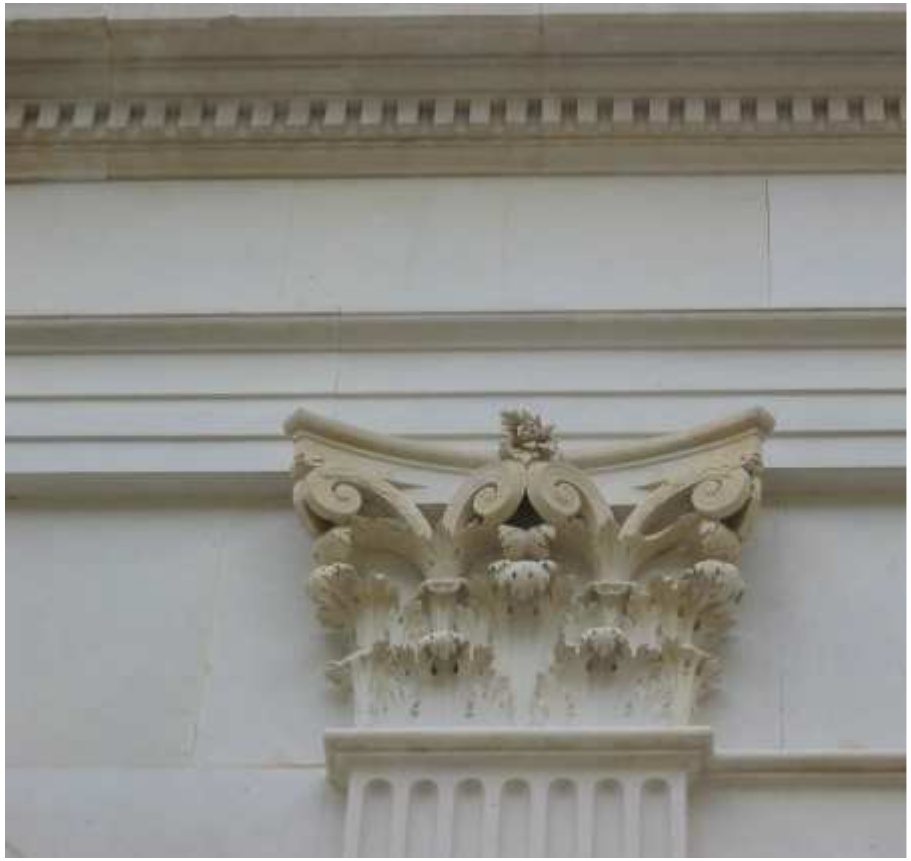

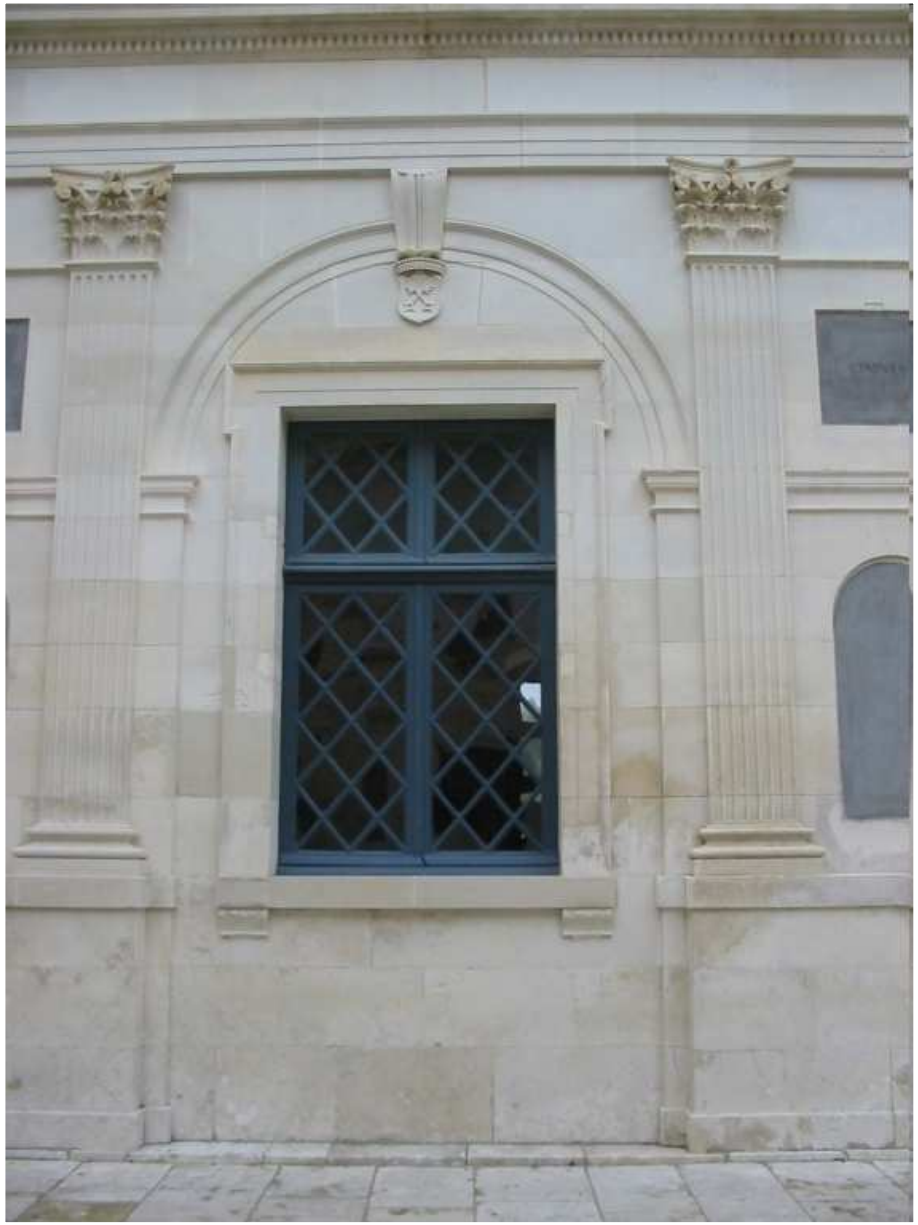

EDIFICE 11

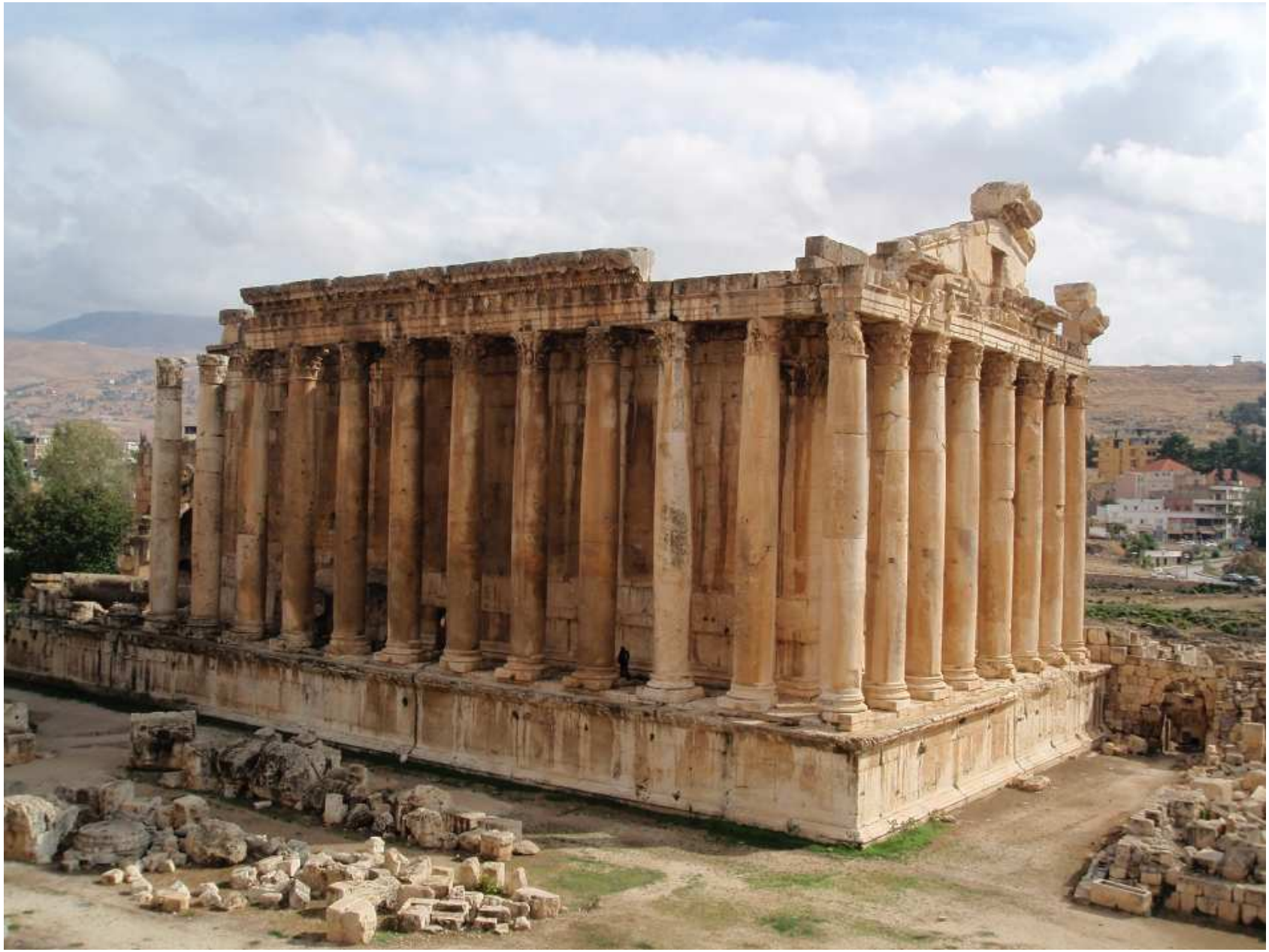

= ?

= ?

EDIFICE 11

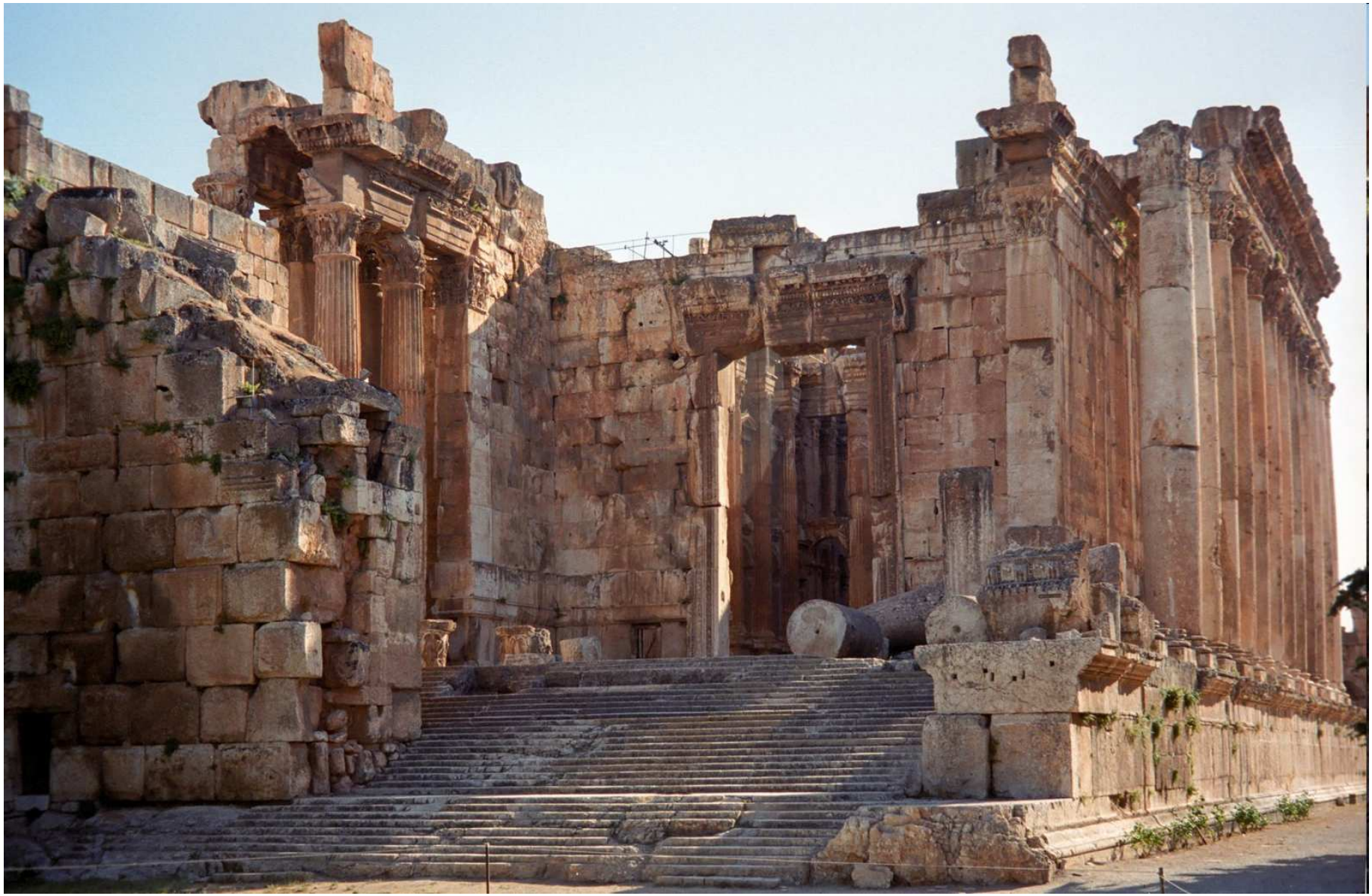

= ?

= Europe

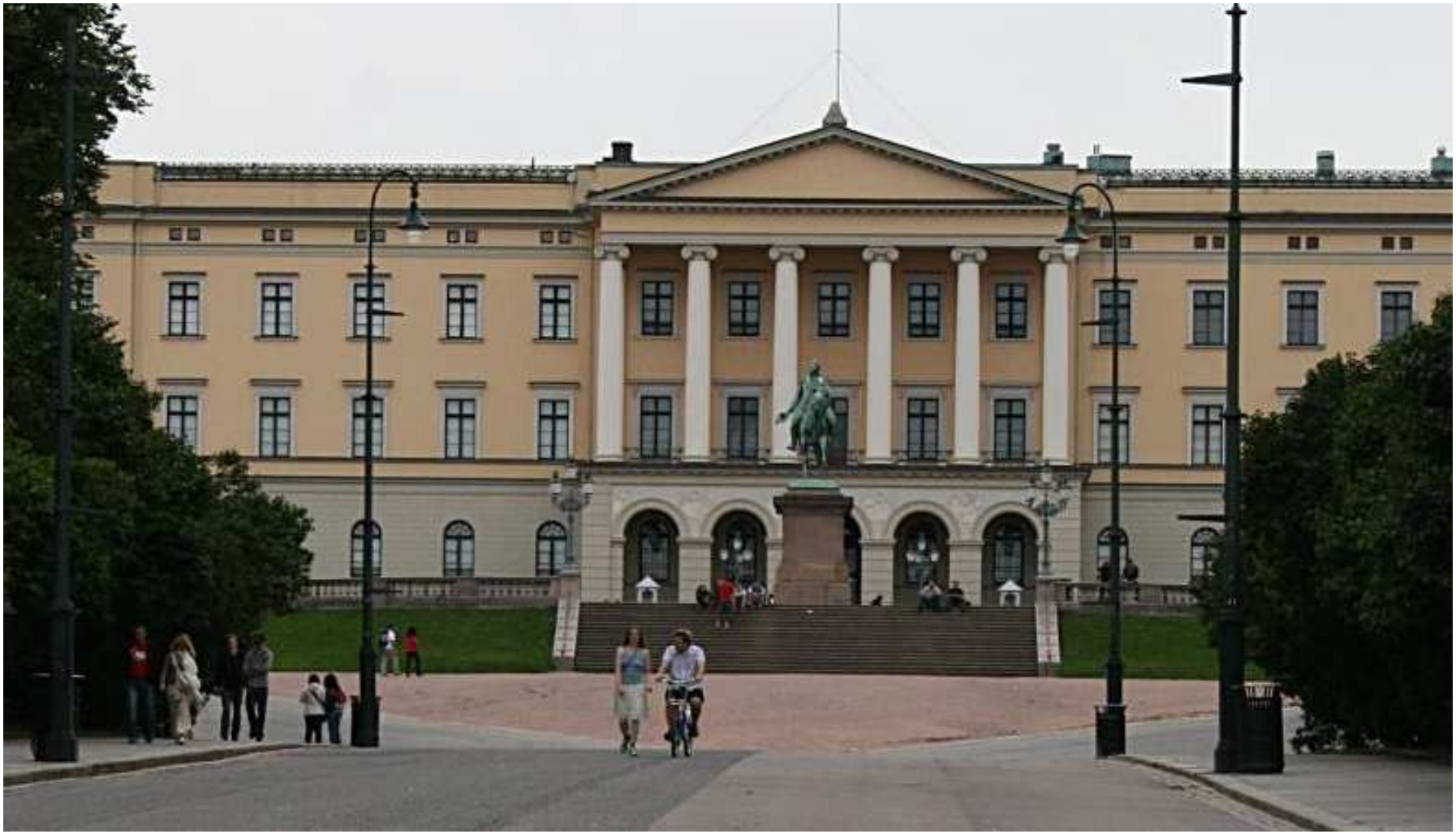

EDIFICE 12

EDIFICE 12

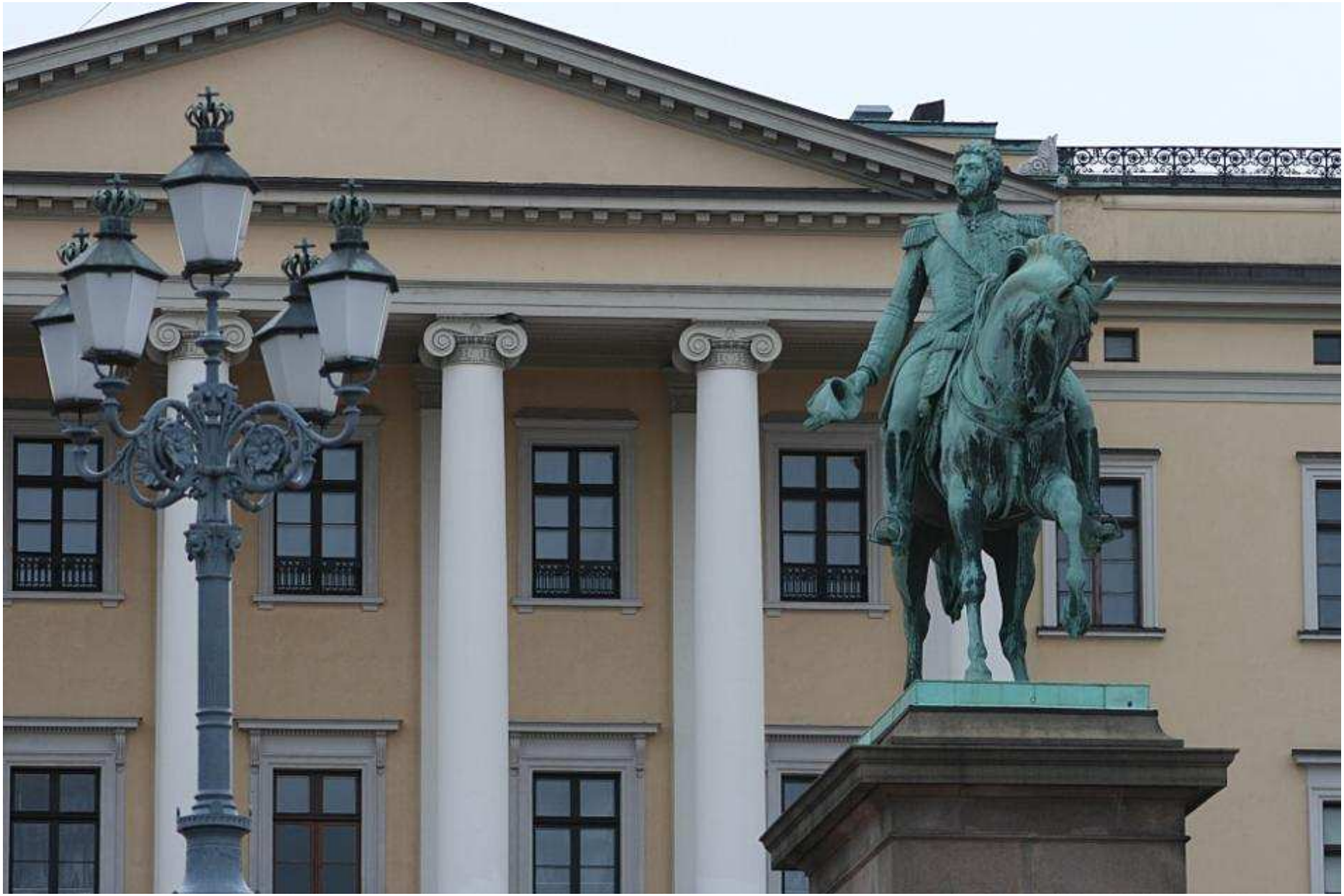

EDIFICE 13

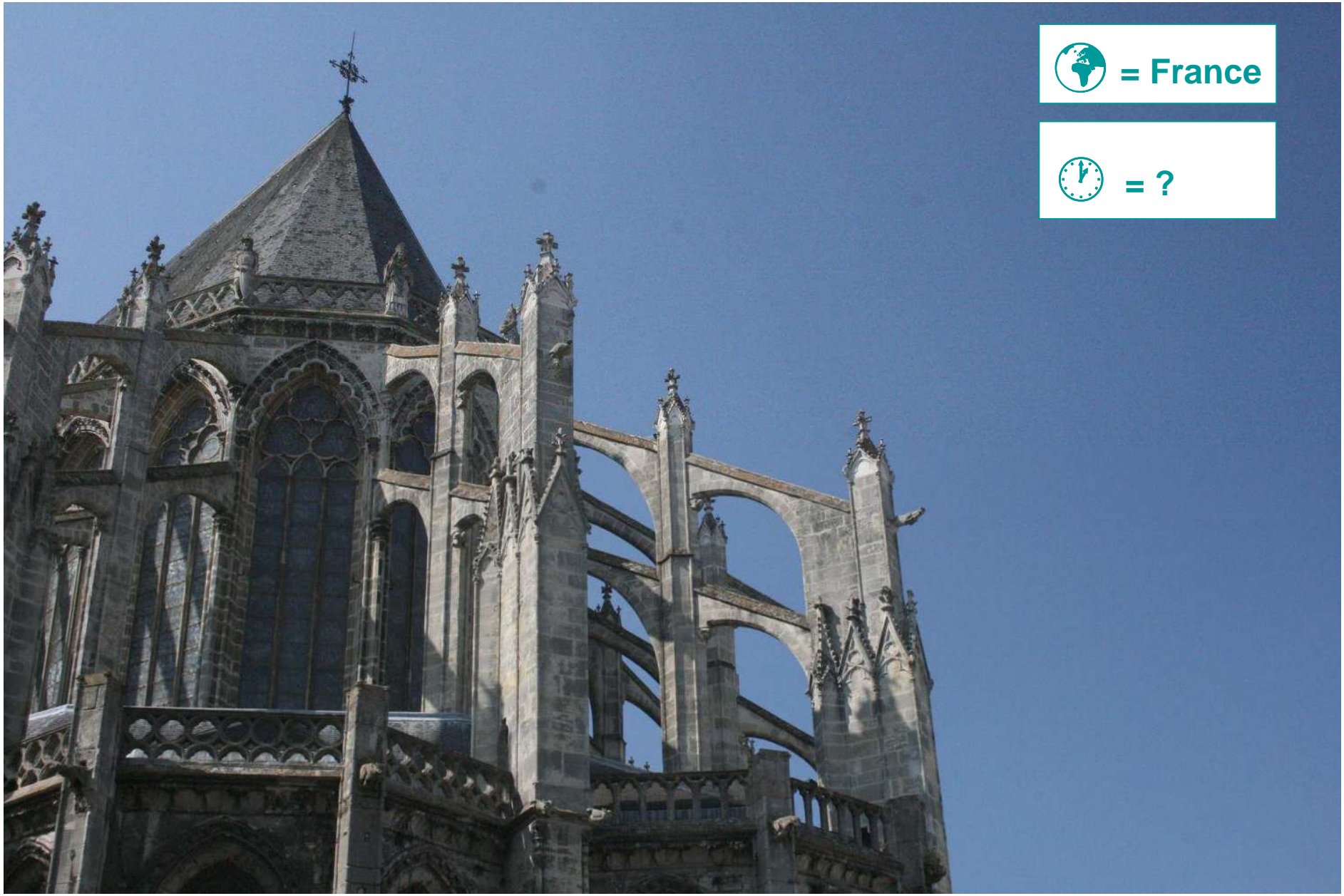

EDIFICE 13

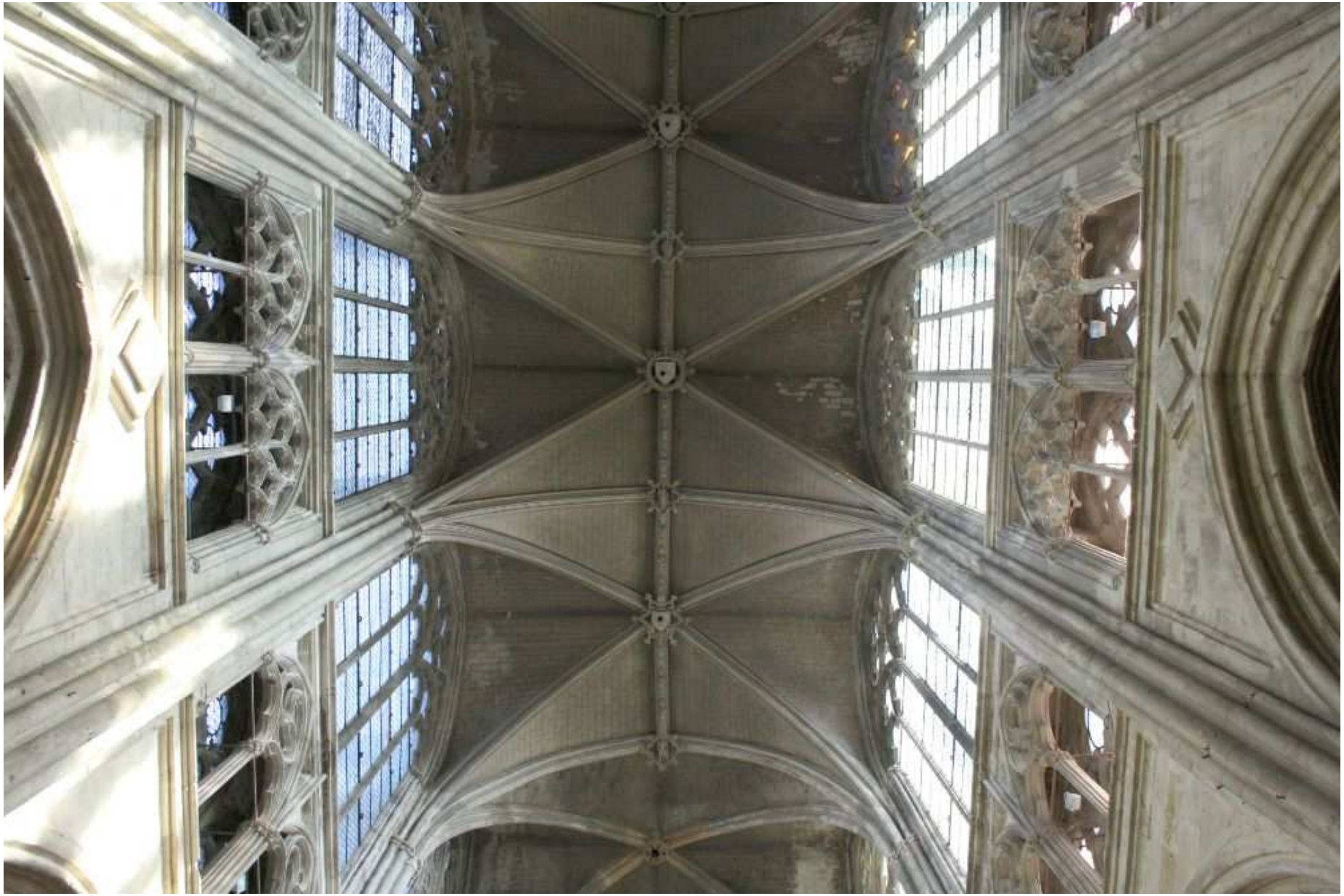

EDIFICE 13

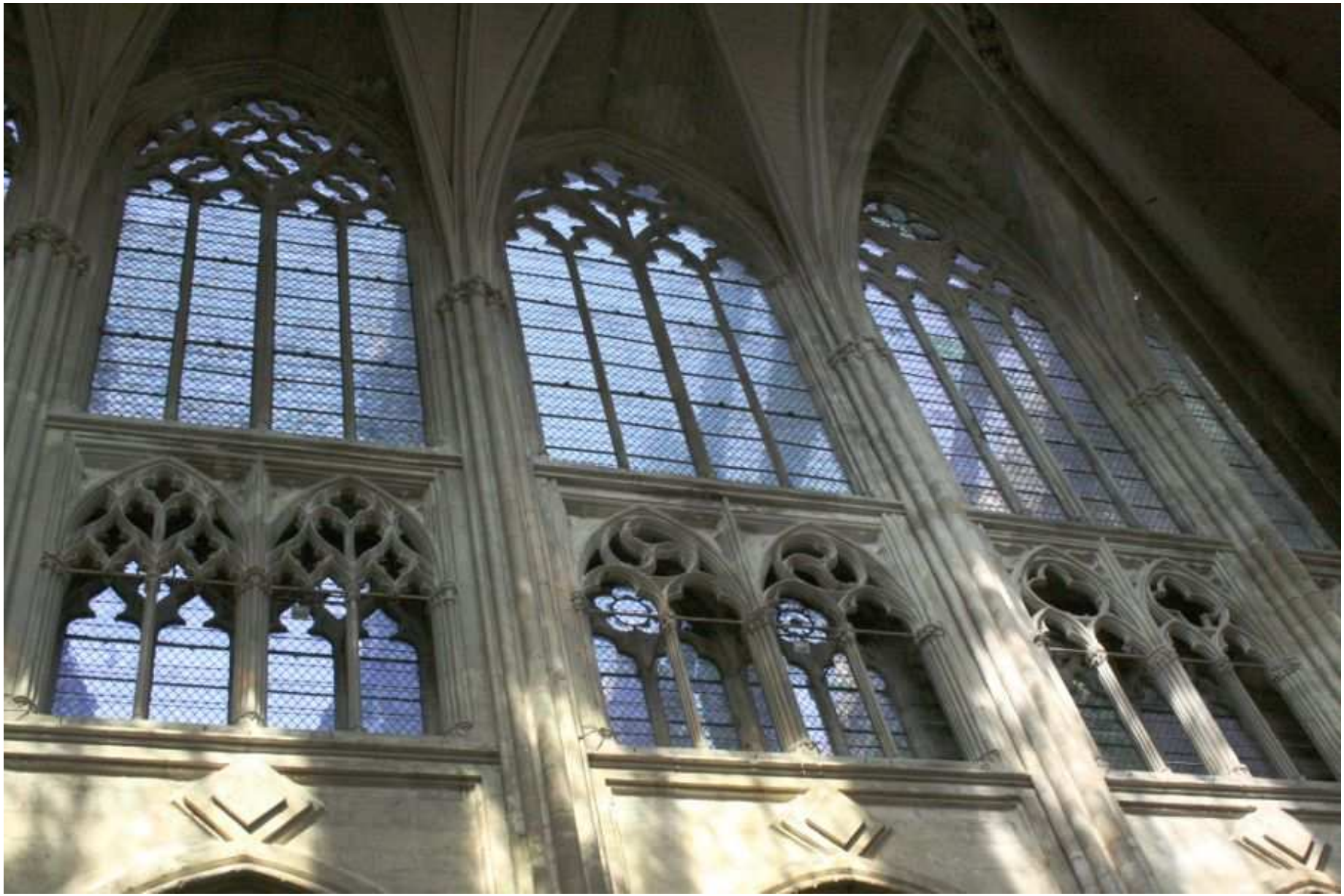

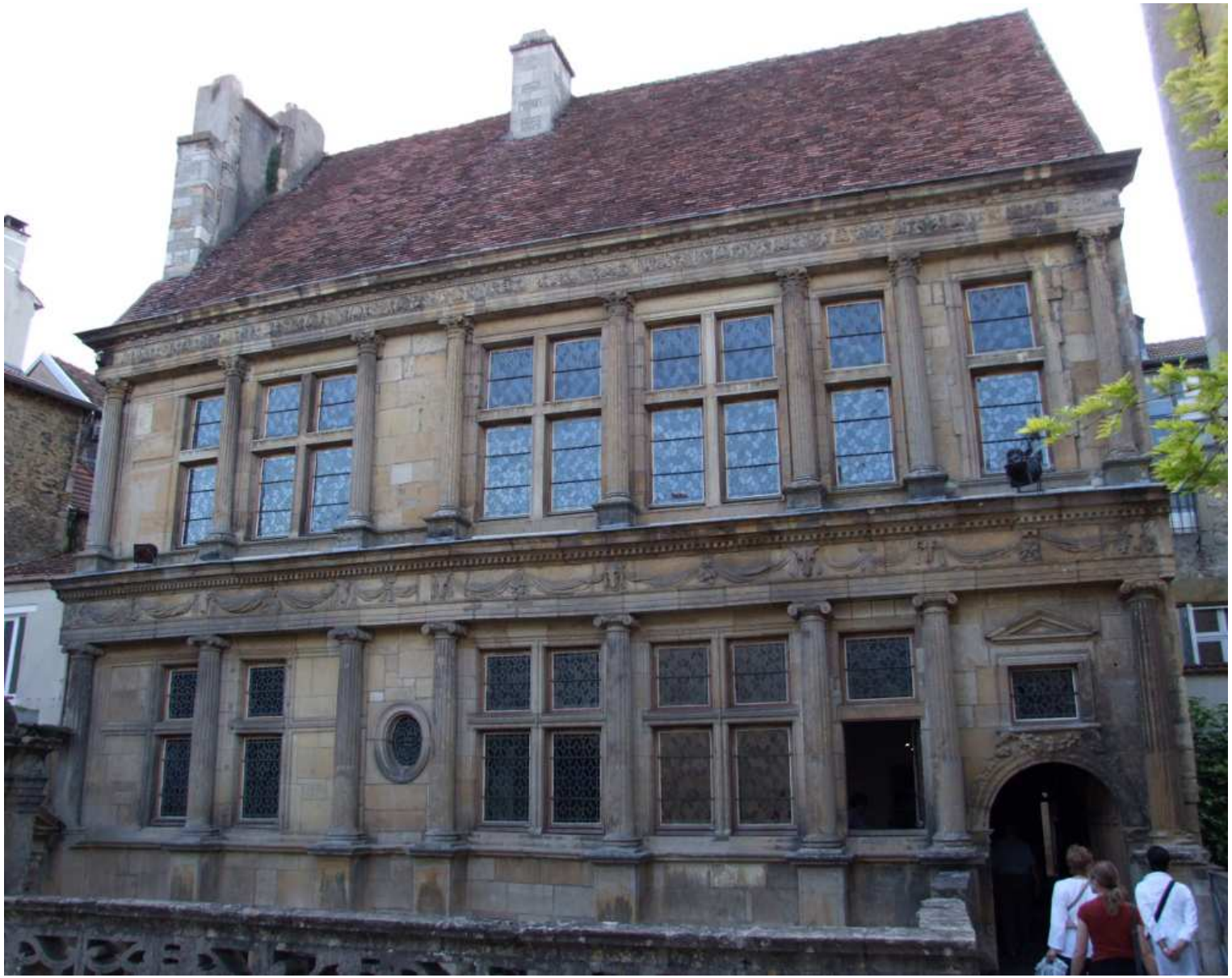

EDIFICE 14

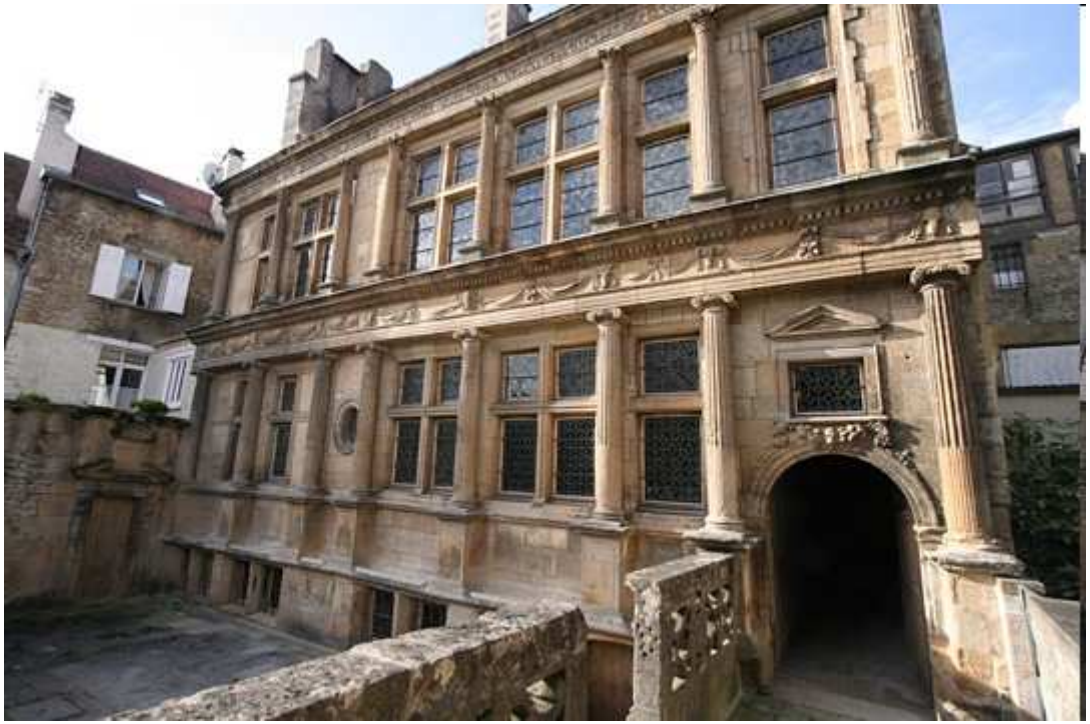

= France

= ?

EDIFICE 14

EDIFICE 15

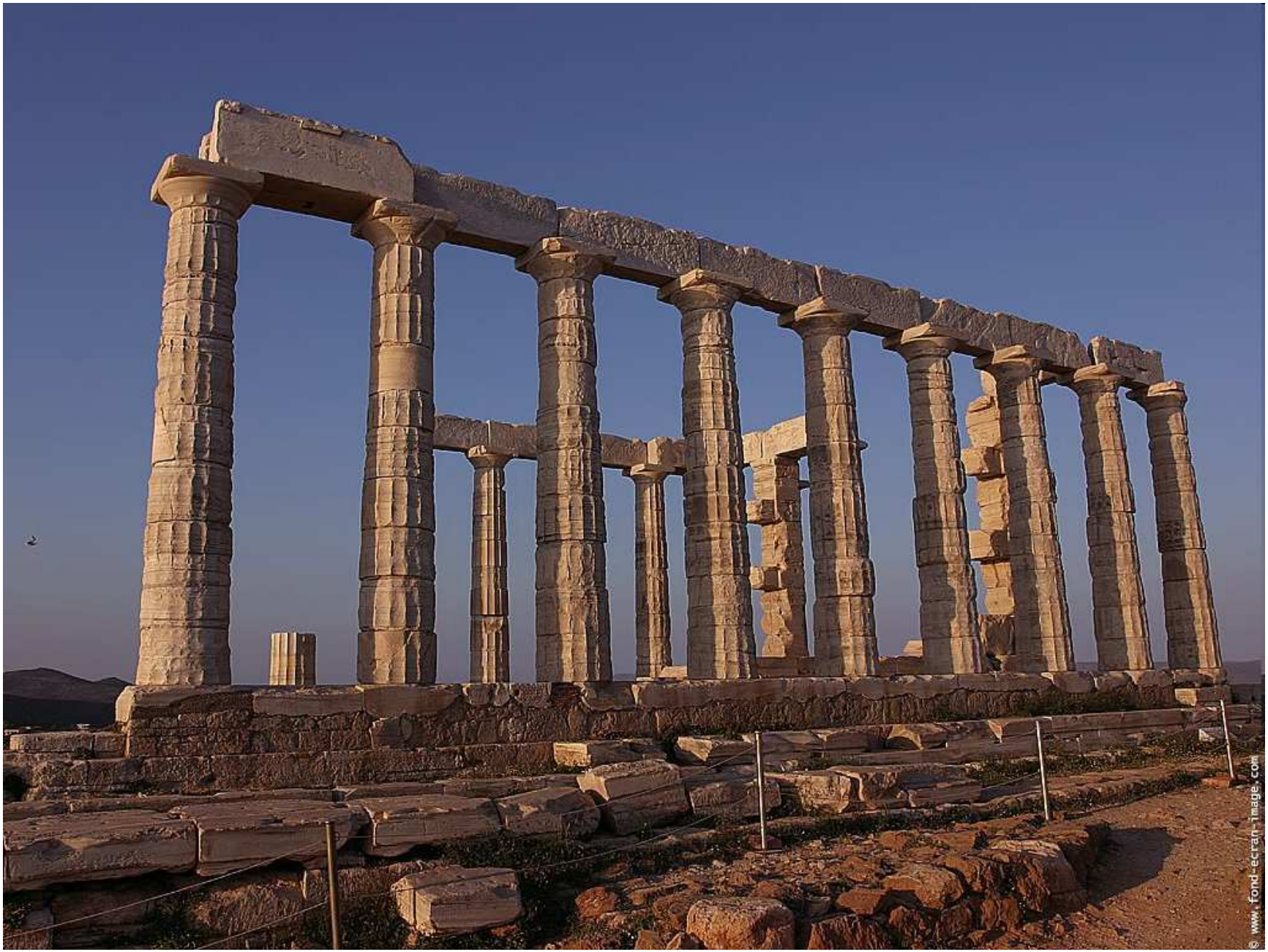

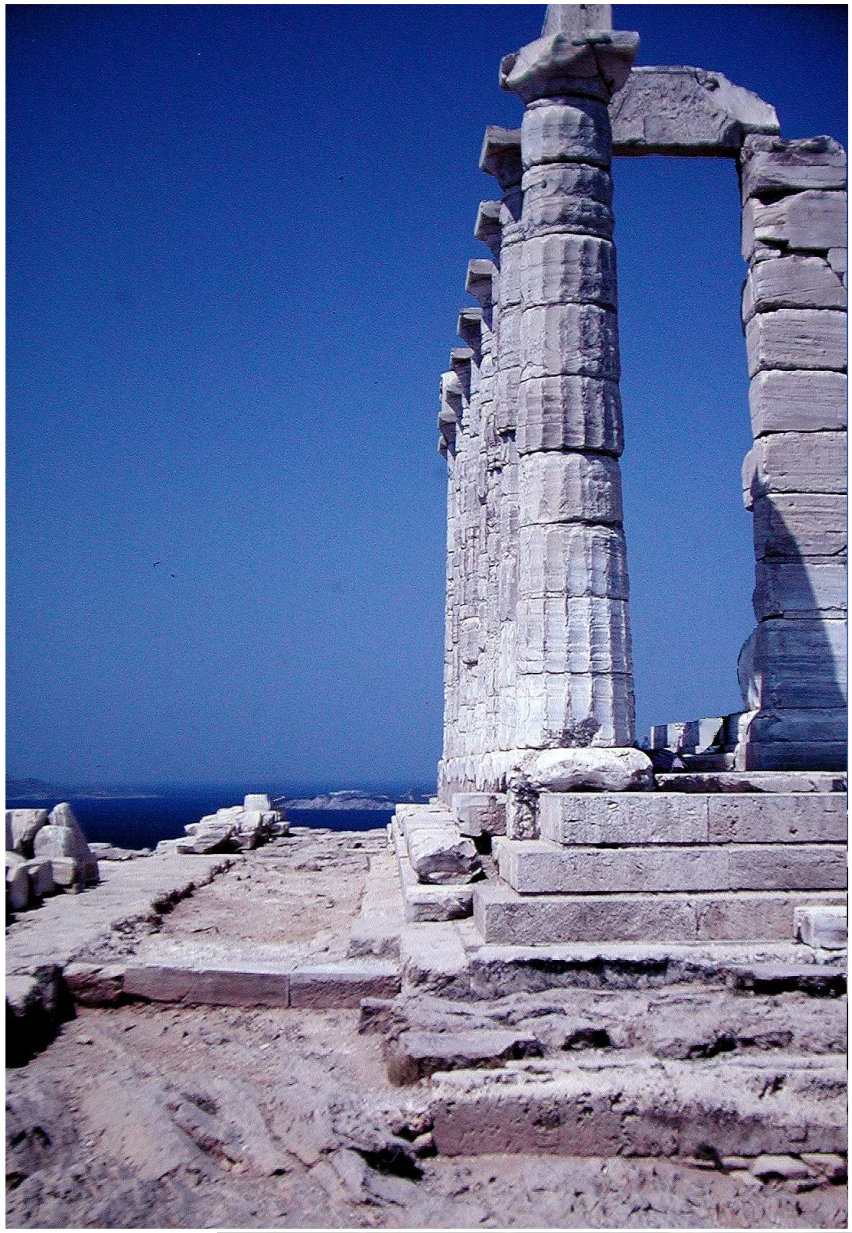

= ? = ?

EDIFICE 15

= ? = ?

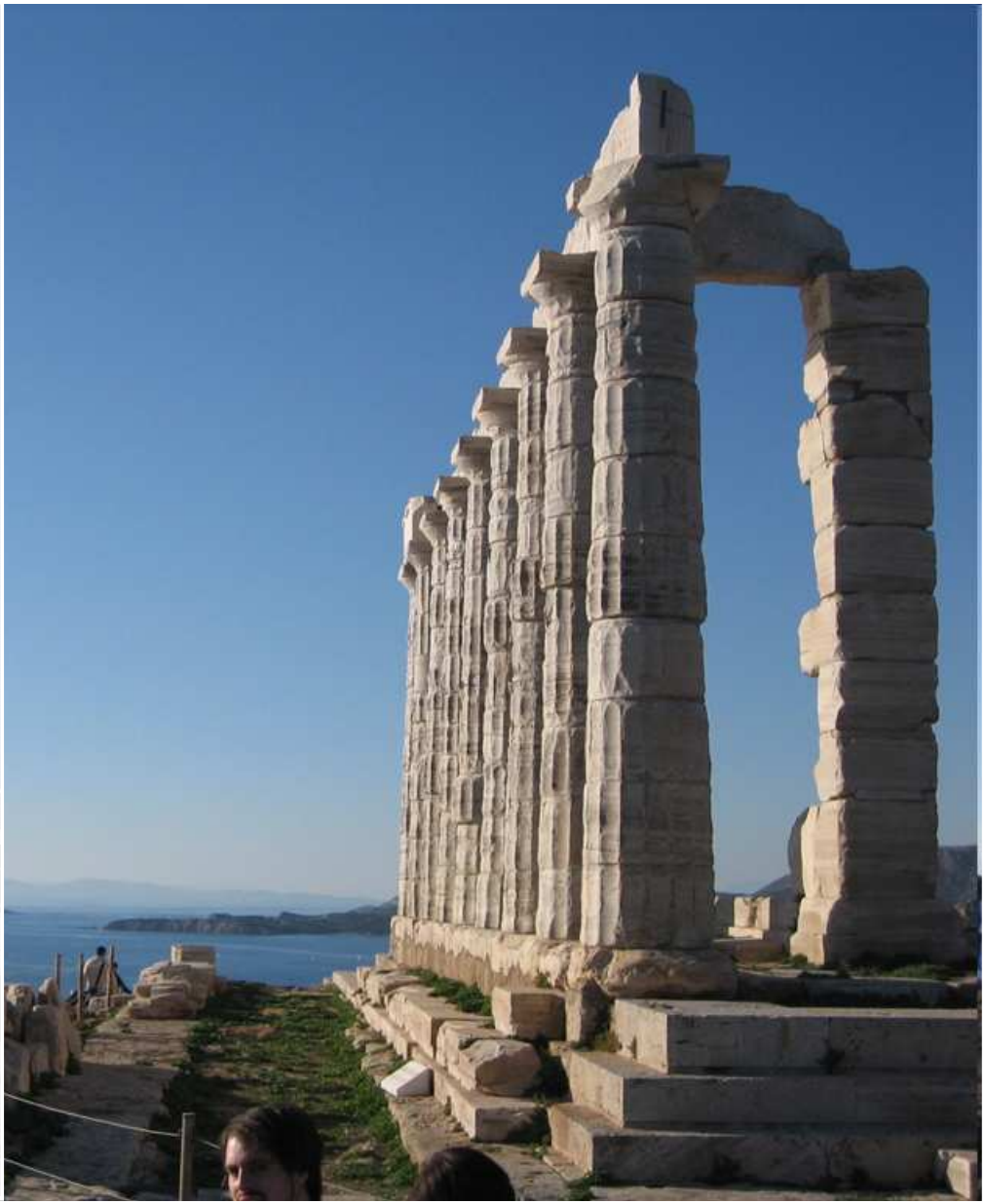